TNPSC Asst. Prof.

Previous Year Paper
(General Studies)
14 Mar, 2023

Adda247 GET IT ON Google Play

COMPUTER BASED TEST - 2023
PAPER – II / தாள் - II
COMPULSORY TAMIL LANGUAGE ELIGIBILITY TEST (SSLC standard) and GENERAL STUDIES (Degree standard)
கட்டாய தமிழ்மொழித் தகுதித் தேர்வு (பத்தாம் வகுப்பு தரம்) மற்றும் பொது அறிவு (பட்டப்படிப்புத் தரம்)

பகுதி-அ (தமிழ் தகுதி தேர்வு)
Part-A (Tamil Eligibility Test)

வினாக்கள் : 1–100 **மொத்த மதிப்பெண்கள் : 150**

Questions : 1–100 **Total Marks : 150**

1. பொங்கல் + அன்று என்பதனைச் சேர்த்தெழுதுக.
   (A) பொங்கலன்று
   (B) பொங்கலென்று
   (C) பொங்க அன்று
   (D) பொங்கல் அன்று
   (E) விடை தெரியவில்லை

2. பிரித்தெழுதுக.
   சீரிளமை
   (A) சீர் + இளமை
   (B) சீர்மை + இளமை
   (C) சீரி + இளமை
   (D) சீற் + இளமை
   (E) விடை தெரியவில்லை

3. சேர்த்தெழுதுதல்.
   பூ + சோலை
   (A) பூம்சோலை
   (B) பூஞ்ஞ்சோலை
   (C) பூம்ச்சோலை
   (D) பூஞ்சோலை
   (E) விடை தெரியவில்லை

Adda247 GET IT ON Google Play

4. கூட்டப் பெயர் :

'யானை'

சரியான எண்ணடையைத் தேர்வு செய்க.

(A) யானை மந்தை
(B) யானை திரள்
(C) யானை நிரை
(D) யானைக்கூட்டம்
(E) விடை தெரியவில்லை

5. சொற்களின் கூட்டுப் பெயர்கள்.

'பழம்'

சரியான் எண்ணடையைத் தேர்வு செய்க.

(A) பழக்குவியல்
(B) பழக்கூட்டம்
(C) பழக்குலை
(D) பழமந்தை
(E) விடை தெரியவில்லை

6. கூற்று - சரியா? தவறா?

கூற்று 1 : பத்துப்பாட்டு நூல்களுள் ஒன்று முல்லைப்பாட்டு

கூற்று 2 : முல்லைப் பாட்டைப் பாடியவர் கபிலர்

(A) கூற்று இரண்டும் தவறு
(B) கூற்று 1 மட்டும் சரி
(C) கூற்று இரண்டும் சரி
(D) கூற்று 2 மட்டும் சரி
(E) விடை தெரியவில்லை

Adda247 GET IT ON Google Play

7. கீழ்க்கண்ட தொடர்களைக் கவனி.

கூற்று : தமிழ்நாட்டின் தென் மாவட்டங்களின் விவசாயத்திற்கும் குடிநீருக்கும் உதவும் முல்லைப் பெரியாறு அணையைக் கட்டியவர் ஜான் பென்னி குவிக்.

காரணம் : மேற்குத் தொடர்ச்சி மலையில் பெய்யும் மழைநீர் பெரியாற்றில் ஓடி வீணாவதைத் தடுப்பதற்காக அணையைக் கட்டினார்.

(A) கூற்று சரி காரணம் தவறு

(B) கூற்று தவறு காரணம் சரி

(C) கூற்று சரி காரணம் சரி

(D) கூற்று தவறு காரணம் தவறு

(E) விடை தெரியவில்லை

8. அடைப்புக்குள் உள்ள சொல்லை தகுந்த இடத்தில் பயன்படுத்துக.

(மார்க்கம்)

(A) குணம் இருந்தால் ———— உண்டு

(B) பணம் இருந்தால் ———— உண்டு

(C) மனம் இருந்தால் ———— உண்டு

(D) தனம் இருந்தால் ———— உண்டு

(E) விடை தெரியவில்லை

9. அடைப்புக்குள் உள்ள சொல்லைத் தகுந்த இடத்தில் சேர்க்க.

(நோயாளன்)

(A) வாளால் அறுத்த ———— போல்

(B) மாளாத காதல் ———— போல்

(C) மீளாத துயர்தரினும் ———— போல்

(D) ஆளா உனதருள் ———— போல்

(E) விடை தெரியவில்லை

Adda247 GET IT ON Google Play

10. அடைப்புக்குள் உள்ள சொல்லைத் தகுந்த இடத்தில் சேர்க்க.
(இனிய)

(A) ———— விலங்கிடம் பழகாதே

(B) எல்லோருக்கும் ———— வணக்கம்

(C) நாம் ———— வாங்கவேண்டும்

(D) தமிழ் ———— கொண்டுள்ளது

(E) விடை தெரியவில்லை

11. பொருத்தமான காலத்தைச் சுட்டுக
"வாழ்த்தொலிக்கள் வந்து கொண்டே இருந்தன"

(A) எதிர்காலம்

(B) நிகழ்காலம்

(C) இறந்தகாலம்

(D) சங்ககாலம்

(E) விடை தெரியவில்லை

12. சரியான இணையைத் தேர்ந்தெடு

(A) மழை பெய்யாது – இறந்தகாலம்

(B) மழை பெய்யும் – எதிர்காலம்

(C) மழை பெய்தது – நிகழ்காலம்

(D) மழை பெய்கின்றது – எதிர்காலம்

(E) விடை தெரியவில்லை

Adda247 GET IT ON Google Play

13. கீழ்கண்ட வாக்கியங்களில் இறந்த காலத்தைக் காட்டும் வாக்கியத்தைக் கண்டறிக

(A) பழம் நழுவிப் பாலில் விழுந்தது

(B) பழம் நழுவிப் பாலில் விழாது

(C) பழம் நழுவிப் பாலில் விழும்

(D) பழம் நழுவிப் பாலில் விழுகின்றது

(E) விடை தெரியவில்லை

14. விசனம் என்பதன் எதிர்ச்சொல் தருக

(A) கவலை

(B) மகிழ்ச்சி

(C) துன்பம்

(D) துயர்

(E) விடை தெரியவில்லை

15. "அல்லவை" என்னும் சொல்லின் எதிர்ச்சொல்

(A) தீயவை

(B) சொல்லவை

(C) நல்லவை

(D) செல்லவை

(E) விடை தெரியவில்லை

16. 'மயிலை' என வழங்கப்படும் ஊர்ப்பெயர் எதுவென கண்டறிக.

(A) மயிலாப்பூர்

(B) மயிலாடுதுறை

(C) மன்னார்குடி

(D) மயிலாடும் பாறை

(E) விடை தெரியவில்லை

17. புதுக்கோட்டை என்பதன் மரூஉ எதுவெனக் கண்டறிக.

(A) புதுகை

(B) புதுவை

(C) புதுமை

(D) புதுக்கை

(E) விடை தெரியவில்லை

Adda247 GET IT ON Google Play

18. ‘சிவிங்கம்’ தமிழ்ப்படுத்துக

(A) சுவைப்புப்பயின் (B) சுருள் மிட்டாய்

(C) இரப்பர்மிட்டாய் (D) பப்புல்காம்

(E) விடை தெரியவில்லை

19. Magazine-சரியான தமிழ்ச்சொல்

(A) பருவ இதழ் (B) திங்கள் இதழ்

(C) செய்தித்தாள் (D) வார இதழ்

(E) விடை தெரியவில்லை

20. விடைக்கேற்ற வினாவைத் தேர்ந்தெடுக்க

“செய்தக்க செய்யாமை யானும் கெடும்”

(A) எதுவும் செய்யாமல் இருப்பது நன்றா?

(B) செய்யத் தகுந்த செயல்களைச் செய்ய வேண்டுமா?

(C) செய்யத் தகுந்த செயல்களைச் செய்வதால் கெடுமா?

(D) எதைச் செய்யாமையால் கெடும்?

(E) விடை தெரியவில்லை

21. விடைக்கேற்ற வினாவைத் தேர்ந்தெடு

“கரகாட்டத்தைக் கும்பாட்டம் என்றும் குடக்கூத்து என்றும் கூறுவர்”

(A) கரகாட்டம் என்றால் என்ன?

(B) கரகாட்டத்தின் வேறு பெயர்கள் யாவை?

(C) கரகாட்டமும் கும்பாட்டமும் ஒன்றா?

(D) கரகாட்டத்தின் அடவு முறைகள் யாவை?

(E) விடை தெரியவில்லை

Adda247 GET IT ON Google Play

22. விடைக்கேற்ற வினாவைத் தெரிந்தெடுத்து எழுதுக.
"இந்த மாறன் ஒருநாளும் பொய் கூற மாட்டான்" என தன்மையினை படர்க்கை இடத்தில் கூறுவது, இட வழுவமைதியாகும்.

(A) என்ன வழுவமைதி இது?
(B) இது என்ன வழுவமைதி?
(C) வழுவமைதி என்றால் என்ன?
(D) இது எவ்வகை வழுவமைதி?
(E) விடை தெரியவில்லை

23. விடைக்கேற்ற வினா அமைக்க.

முத்துக்குளிக்கும் கொற்கையின் அரசர் அதிவீரராம பாண்டியர்.

(A) முத்துக்குளிக்கும் இடம் எது?
(B) எங்கே முத்துக்குளிக்க வேண்டும்?
(C) யார் முத்துக்குளிக்க வேண்டும்?
(D) கொற்கையின் அரசர் யார்?
(E) விடை தெரியவில்லை

24. சரியான விடையைத் தேர்க.
'நான் லைட்ஹவுசுக்கு செல்கிறேன்'.

(A) நான் ஒளிவீட்டிற்குச் செல்கிறேன்
(B) நான் மின்சார வீட்டிற்குச் செல்கிறேன்
(C) நான் கலங்கரை விளக்கத்திற்குச் செல்கிறேன்
(D) நான் மின்விளக்குக் கடைக்குச் செல்கிறேன்
(E) விடை தெரியவில்லை

Adda247 GET IT ON Google Play

25. பிறமொழிச் சொற்களுக்கு இணையான தமிழ்ச்சொற்களைக் கண்டறிதல். சரியான இணையைத் தேர்ந்தெடு

(A) நாம கரணம் – வணக்கம்

(B) நாம கரணம் – பெயர்

(C) நாம கரணம் – நாம் காரணம்

(D) நாம கரணம் – நாமம்

(E) விடை தெரியவில்லை

26. பிறமொழிச் சொற்களுக்கு இணையான தமிழ்ச் சொற்களைக் கண்டறிதல். சரியான இணையைத் தேர்ந்தெடு.

(A) மதுரவசனி – மதுரை மீனாட்சி

(B) மதுரவசனி – தேன் மொழியாள்

(C) மதுரவசனி – தேன் மொழிப்பாவை

(D) மதுரவசனி – அறம் வளர்த்த நாயகி

(E) விடை தெரியவில்லை

27. இரு வினைகளின் பொருள் வேறுபாடு அறிதல்
பணிந்து – பணித்து

(A) வணங்குதல் – எதிர்த்தல்

(B) கட்டுபடுதல் – உத்தரவிடுதல்

(C) ஆமோதித்தல் – ஏற்றுக்கொள்ளுதல்

(D) கட்டளையிடுதல் – ஒத்துக்கொள்ளுதல்

(E) விடை தெரியவில்லை

Adda247 GET IT ON Google Play

28. சரியான பொருளை அறிக.
தகளி

(A) அறிவு
(B) அகல்விளக்கு
(C) உலகம்
(D) நெய்
(E) விடை தெரியவில்லை

29. சரியான பொருளை அறிக.
'காருகர்'

(A) வெற்றிலை விற்போர்
(B) எண்ணெய் விற்போர்
(C) நெய்பவர்
(D) உணவு சமைப்போர்
(E) விடை தெரியவில்லை

30. 'நுழாய்' என்பது

(A) இளநெல்
(B) வாழைப்பிஞ்சு
(C) இளம்பாக்கு
(D) எள்பிஞ்சு
(E) விடை தெரியவில்லை

31. குறில், நெடில் மாற்றம், பொருள் வேறுபாடறிந்து சரியான இணையைத் தெரிக.
விதி - வீதி

(A) சட்டம் - தெரு
(B) தெரு - சட்டம்
(C) விதித்தல் - சட்டம்
(D) தெரு - விதித்தல்
(E) விடை தெரியவில்லை

Adda247 GET IT ON Google Play

32. குறில் நெடில் மாற்றம், பொருள் வேறுபாடறிந்து சரியான இணையைத் தெரிவு செய்க.
நசி - நாசி

(A) விடம், முகர்தல்
(B) நச்சு, நலிதல்
(C) மூக்கு, சுவாசி
(D) குறைதல், மூக்கு
(E) விடை தெரியவில்லை

33. 'களை' என்னும் சொல்லிற்கு பொருத்தமுடைய இருபொருள்களைக் கண்டறிக.

(A) அழித்தல், ஆக்கல்
(B) ஒழித்தல், ஓடுதல்
(C) வயலில் களை, முகத்தின் ஒளி
(D) வயலில் காளை, எரு
(E) விடை தெரியவில்லை

34. சொல் - இருபொருள் தருக

(A) நில் - பதம்
(B) பதம் - கல்
(C) பதம் - தொல்
(D) நெல் - பதம்
(E) விடை தெரியவில்லை

35. சரியான இரு பொருளைத் தேர்ந்தெடு.
உறவு

(A) பகை - விருப்பு
(B) சுற்றம் - விருப்பம்
(C) விருப்பு - வெறுப்பு
(D) ஒப்பு - பகை
(E) விடை தெரியவில்லை

36. உங்கூருக்கே வர்றேன் - என்பதற்கான சரியான எழுத்து வழக்கைக் கண்டறிக

(A) உங்களுடைய ஊருக்கே வர்றேன்
(B) உம்முடைய ஊருக்கே வருகிறேன்
(C) உன்னுடைய ஊருக்கே வர்றேன்
(D) ஊங்கள் ஊருக்கே வருகிறேன்
(E) விடை தெரியவில்லை

Adda247 GET IT ON Google Play

37. வெரசா வந்துருவேன் - என்பதற்கான சரியான எழுத்து வழக்கைக் கண்டறிக

(A) நொடியில் வந்துவிடுவேன்
(B) வேகமாக வந்துருவேன்
(C) விரைவில் வந்துவிடுவேன்
(D) விரைவாக வந்துருவேன்
(E) விடை தெரியவில்லை

38. சரியான வினாச்சொல்லைத் தேர்ந்தெடுக்க.

தற்போது வெகுவாக அழிந்து வரும் பறவையினம் ————————?

(A) எவை
(B) யார்
(C) எது
(D) என்ன
(E) விடை தெரியவில்லை

39. சரியான வினாச்சொல்லைத் தேர்ந்தெடு.

வினைத்திட்டம் என்பது

(A) யாது?
(B) எது?
(C) என்ன?
(D) யாவை?
(E) விடை தெரியவில்லை

40. சரியான வினாச்சொல்லைத் தேர்ந்தெடு

இந்திய நூலகவியலின் தந்தையென அறியப்படுவர் ————————?

(A) எவர்
(B) யாவர்
(C) யார்
(D) எப்படி?
(E) விடை தெரியவில்லை

Adda247 GET IT ON Google Play

41. சரியான நிறுத்தற்குறிகள் இடப்பட்டத் தொடரைக் கண்டறிக.

(A) ஆ, எவ்வளவு பெரிய கரடி, கரடிக்கு மரம் ஏறத்தெரியுமா.

(B) ஆ! எவ்வளவு பெரிய கரடி. கரடிக்கு மரம் ஏறத்தெரியுமா?

(C) ஆ எவ்வளவு பெரிய கரடி கரடிக்கு மரம் ஏறத்தெரியுமா?

(D) ஆ! எவ்வளவு பெரிய கரடி கரடிக்கு மரம் ஏறத்தெரியுமா.

(E) விடை தெரியவில்லை

42. பொருத்தமான நிறுத்தற்குறிகளை இட்டத் தொடரைக் கண்டறிக.

(A) பேரறிஞர் அண்ணா, 'செவ்வாழை' என்னும் சிறுகதை எழுதினார்.

(B) பேரறிஞர் அண்ணா 'செவ்வாழை' என்னும் சிறுகதை எழுதினார்.

(C) பேரறிஞர் அண்ணா "செவ்வாழை" என்னும் சிறுகதை எழுதினார்.

(D) பேரறிஞர் அண்ணா 'செவ்வாழை' என்னும் சிறுகதை எழுதினார்!

(E) விடை தெரியவில்லை

43. சரியான நிறுத்தற்குறிகள் இடப்பட்டத் தொடரைக் கண்டறிக

(A) இனியன் நன்கு படித்தான்; அதனால், தேர்ச்சி பெற்றான்.

(B) இனியன் நன்கு படித்தான், அதனால்; தேர்ச்சி பெற்றான்.

(C) இனியன் நன்கு படித்தான். அதனால் தேர்ச்சி, பெற்றான்:

(D) இனியன், நன்கு படித்தான். அதனால்; தேர்ச்சி பெற்றான்.

(E) விடை தெரியவில்லை

Adda247 GET IT ON Google Play

44. "மாணவன்" எதிர்பாலுக்குரிய பெயரை எழுதுக.

(A) சிறுமி

(B) மாணவி

(C) தோழி

(D) அரசி

(E) விடை தெரியவில்லை

45. பொருந்தாத இணையைக் கண்டறிக.

(A) 1-க (B) 2-உ

(C) 3-ங (D) 4-எ

(E) விடை தெரியவில்லை

46. பொருந்தாதச் சொல்லைக் கண்டறிக.
தாவரத்தின் இளம் நிலையை குறிக்காத ஒரு சொல்.

(A) மடலி (B) பைங்கூழ்

(C) குருத்து (D) மட்டை

(E) விடை தெரியவில்லை

47. இவை மூன்றன் நாமம் கெடக்கெடும் நோய் என்னும் திருக்குறளையொட்டி.
பொருந்தாச் சொல்லைக் கண்டறிக

(A) இன்பம் (B) காமம்

(C) வெகுளி (D) மயக்கம்

(E) விடை தெரியவில்லை

Adda247 GET IT ON Google Play

48. மரபுப்பிழைகள் வினைமரபு.
பால்

(A) குடி
(B) பருகு
(C) தின்
(D) உண்
(E) விடை தெரியவில்லை

49. மரபுப் பிழைகள் ஒலி மரபு.
கிளி

(A) அகவும்
(B) கூவும்
(C) பேசும்
(D) குனுகும்
(E) விடை தெரியவில்லை

50. அவிந்தன, நெகிழ்ந்தன, விண்டன, கொண்ட ஆகிய சொற்கள் தரும் பொருளைக் கண்டறிக.

(A) மலர்ந்தன
(B) கூம்பின
(C) வளர்ந்த
(D) வாடின
(E) விடை தெரியவில்லை

51. தொலி, தோல், தோடு, ஓடு ஆகிய சொற்கள் எதனைக் குறிக்கின்றன.

(A) காய்களின் மேற்பகுதி
(B) வீடுகளின் மேற்பகுதி
(C) பழங்களின் மேற்பகுதி
(D) மரங்களின் மேற்பகுதி
(E) விடை தெரியவில்லை

Adda247 GET IT ON Google Play

52. சரியான அகர வரிசையைக் கண்டறிக.

(A) மன்னா, தளை, அணை, அண்ணா

(B) தளை, மன்னா, அணை, அண்ணா

(C) அண்ணா, அணை, தளை, மன்னா

(D) அணை, தளை, அண்ணா, மன்னா

(E) விடை தெரியவில்லை

53. அகர வரிசைப்படுத்துக.

(A) மதம், மணம், மஞ்சள், மரகதம்

(B) மரகதம், மஞ்சள், மணம், மதம்

(C) மஞ்சள், மணம், மதம், மரகதம்

(D) மணம், மரகதம், மதம், மஞ்சள்

(E) விடை தெரியவில்லை

54. அகர வரிசைப்படுத்துக.

(A) ஓராயிரம், ஓரம், ஓரிதழ், ஓருயிர்

(B) ஓரம், ஓரிதழ், ஓருயிர், ஓராயிரம்

(C) ஓருயிர், ஓரிதழ், ஓரம், ஓராயிரம்

(D) ஓரம், ஓராயிரம், ஓரிதழ், ஓருயிர்

(E) விடை தெரியவில்லை

55. ஒலி மற்றும் பொருள் வேறுபாடு அறிந்து சரியான இணையைத் தேர்வு செய்க.
'இளை–இழை'

(A) மெலிந்து போதல் – நூல் இழை

(B) இளைஞர் – இழைப்புளி

(C) இளமை – இழுப்பறை

(D) இளையோன் – இழைத்தல்

(E) விடை தெரியவில்லை

Adda247 GET IT ON Google Play

56. ஒலி மற்றும் பொருள் வேறுபாடறிந்து சரியான இணையைத் தேர்ந்தெடுக்கவும்,
'நேமி – கோடு'

(A) நற்சொல் – தோள்
(B) சக்கரம் – மலை
(C) நேமிநாதம் – நேரான வழி
(D) மலை – வனம்
(E) விடை தெரியவில்லை

57. சரியான வாக்கிய அமைப்பினைக் கண்டறிக.

(A) "மறைந்த தி.ஜானகிராமன் நினைவாக ஆண்டுதோறும் கூட்டம் நடைபெறும்".
(B) "ஆண்டுதோறும் மறைந்த தி.ஜானகிராமன் நினைவாக கூட்டம் நடைபெறும்".
(C) "கூட்டம் ஆண்டுதோறும் மறைந்த தி.ஜானகிராமன் நினைவாக நடைபெறும்".
(D) "தி.ஜானகிராமன் மறைந்த கூட்டம் ஆண்டுதோறும் நடைபெறும் நினைவாக".
(E) விடை தெரியவில்லை

58. வேர்ச்சொல்லைக் கண்டறிக – 'நடத்தல்'

(A) நட
(B) நடந்த
(C) நடந்து
(D) நடக்க
(E) விடை தெரியவில்லை

59. போட்டேன் – வேர்ச்சொல்லைக் கண்டறிக.

(A) போட்டு
(B) போடு
(C) போட்ட
(D) போடுதல்
(E) விடை தெரியவில்லை

Adda247 GET IT ON Google Play

60. 'ஓடு' என்னும் வேர்ச்சொல்லின் வினைமுற்றைத் தேர்ந்தெடுக்க.

(A) ஓடுதல்
(B) ஓடி
(C) ஓடினான்
(D) ஓடிய
(E) விடை தெரியவில்லை

61. வினைமுற்று, எச்சப்பொருள் தந்து மற்றொரு வினைமுற்றைக் கொண்டு முடிவது எதுவென கண்டறிக.

(A) முற்றெச்சம்
(B) வினையெச்சம்
(C) குறிப்பு வினைமுற்று
(D) தெரிநிலை வினைமுற்று
(E) விடை தெரியவில்லை

62. படி எனும் வேர்ச்சொல்லின் வினையெச்சச் சொல்லைக் கண்டறிக.

(A) படித்தல்
(B) படித்து
(C) படித்த
(D) படித்தான்
(E) விடை தெரியவில்லை

63. காண் – என்பதன் வினைமுற்றை தேர்ந்தெடுக்க.

(A) காணுதல்
(B) கண்ட
(C) கண்டவர்
(D) கண்டேன்
(E) விடை தெரியவில்லை

64. வழுவற்றத்தொடரைக் கண்டறிக.

(A) இல்லத்தின் அருகே புதிதாகக் கூரை போட்டனர்.
(B) இல்லத்தின் அருகே புதிதாகக் கூரை மேய்ந்தனர்.
(C) இல்லத்தின் அருகே புதிதாகக் கூரை முடிக்கினர்
(D) இல்லத்தின் அருகே புதிதாகக் கூரை வேய்ந்தனர்.
(E) விடை தெரியவில்லை

Adda247 GET IT ON Google Play

65. ஆங்கிலச் சொல்லுக்கு நேரான தமிழ்ச்சொல்லில் சரியானவற்றைக் காண்க.

1. Excavation – அகழாய்வு
2. Epigraphy – ஓலைச்சுவடி
3. Hero stone – நடுகல்
4. Inscription – செதுக்குதல்

(A) 1 மற்றும் 3 (B) 2 மற்றும் 3
(C) 1 மற்றும் 4 (D) 2 மற்றும் 4
(E) விடை தெரியவில்லை

66. ஆங்கிலச் சொல்லுக்கு நேரான தமிழ் சொல்லை அறிக.

(A) Thesis – குறியீட்டியல்
(B) Intellectual – அறிவாளர்
(C) Myth – கலைச்சொல்
(D) Patent – ஆவணம்
(E) விடை தெரியவில்லை

67. பொருந்தா இணையைக் கண்டறிக.

(A) வங்கம் – கப்பல்
(B) நீகான் – நாவாய் ஓட்டுபவன்
(C) எல் – காற்று
(D) மாட ஒள்ளெரி – கலங்கரை விளக்கம்
(E) விடை தெரியவில்லை

Adda247 GET IT ON Google Play

68. துஞ்சுபுலி இடறிய சிதடன் போல.....
உவமை கூறும் பொருள் எதுவென கண்டறிக.

(A) துணிதல்
(B) அறிதல்
(C) அறியாமை
(D) ஆணவம்
(E) விடை தெரியவில்லை

69. உவமையால் விளக்கப் பெறும் பொருத்தமான பொருளைத் தேர்ந்தெழுதுதல்.
பசுமரத்து ஆணி போல

(A) எதிர்பாராத நிகழ்வு
(B) தற்செயல் நிகழ்வு
(C) பயனற்ற செயல்
(D) எளிதில் மனத்தில் பதிதல்
(E) விடை தெரியவில்லை

70. விடை வகைகள்
'கடைத்தெரு எங்குள்ளது'? என்ற வினாவிற்கு, 'இப்பக்கத்தில் உள்ளது' எனக்கூறல்

(A) ஏவல் விடை
(B) சுட்டு விடை
(C) நேர்விடை
(D) மறைவிடை
(E) விடை தெரியவில்லை

71. விடை வகைகள் "உனக்குக் கதை எழுதத் தெரியுமா" என்ற வினாவிற்குக் "கட்டுரை எழுதத் தெரியும்" என்று கூறுவது.

(A) உறுவது கூறல் விடை
(B) இனமொழி விடை
(C) சுட்டு விடை
(D) மறை விடை
(E) விடை தெரியவில்லை

Adda247 GET IT ON Google Play

72. வினாவிற்கு விடையாக மற்றொரு வினாவைக் கேட்பது எவ்வகை விடை?

(A) உறுவது கூறல் விடை
(B) இனமொழி விடை
(C) சுட்டு விடை
(D) வினா எதிர் வினாதல் விடை
(E) விடை தெரியவில்லை

73. விடை வகைகள்:

'நீ படிக்கவில்லையா?' என்ற வினாவிற்கு 'எனக்குத் தலை வலிக்கிறது' என்று உரைப்பது.

(A) நேர் விடை
(B) உற்றது உரைத்தல் விடை
(C) உறுவது கூறல் விடை
(D) வினா எதிர் வினாதல் விடை
(E) விடை தெரியவில்லை

74. ஒருமைப் பன்மை பிழையற்ற தொடரைத் தெரிவு செய்க.

(A) பறவைகள் வந்து தங்கியது.
(B) பறவைகள் வந்து தங்கினார்கள்.
(C) பறவைகள் வந்து தங்குகின்றது.
(D) பறவைகள் வந்து தங்கின.
(E) விடை தெரியவில்லை

75. ஒருமை பன்மை பிழை நீக்கி எழுதுக.

(A) மொழி வளரும் தன்மை உடையன.
(B) மொழி வளரும் தன்மை உள்ளன.
(C) மொழி வளரும் தன்மை உடையது.
(D) மொழி வளரும் தன்மை உள்ளவை.
(E) விடை தெரியவில்லை

76. சரியான தொடரைத் தேர்ந்தெடு.

(A) பவளவிழியால் பரிசு உரியவள்
(B) பவளவிழிதான் பரிசு உரியது
(C) பவளவிழிதான் பரிசுக்கு உரியவள்
(D) பவளவிழியின் பரிசு உரியது
(E) விடை தெரியவில்லை

Adda247 GET IT ON Google Play

77. சொல் – பொருள் – பொருத்துக.

(a)	திகிரி	1.	கருணை
(b)	அளி	2.	ஆணைச்சக்ரம்
(c)	அலர்	3.	மகரந்தம்
(d)	கொங்கு	4.	மலர்தல்

	(a)	(b)	(c)	(d)
(A)	2	1	4	3
(B)	4	1	2	3
(C)	2	4	1	3
(D)	1	2	3	4

(E) விடை தெரியவில்லை

78. சொல் – பொருள் – பொருத்துக.

(a)	புரிசை	1.	சாளரம்
(b)	புழை	2.	நீர்நிலை
(c)	பணை	3.	மதில்
(d)	கயம்	4.	முரசு

	(a)	(b)	(c)	(d)
(A)	1	3	4	2
(B)	4	2	1	3
(C)	2	1	3	4
(D)	3	1	4	2

(E) விடை தெரியவில்லை

Adda247 GET IT ON Google Play

79. ‘வருதல்’ என்பதன் வேர்ச்சொல்லைக் கண்டறிக.

(A) வந்தான்
(B) வரு
(C) வா
(D) வந்த
(E) விடை தெரியவில்லை

80. ‘சுடச்சுடரும் பொன்போல்’ எனும் உவமை கூறும் பொருளைக் கண்டறிக.

(A) தானம் வளரும்
(B) கானம் வளரும்
(C) செல்வம் வளரும்
(D) ஞானம் வளரும்
(E) விடை தெரியவில்லை

81. சொற்களை ஒழுங்குபடுத்துக.

“தமது கருத்தைச் சுவையோடு கவிஞர் சொல்வதற்கு உதவுவது அணி”

(A) கவிஞர் தமது கருத்தைச் சொல்வதற்கு சுவையோடு உதவுவது அணி
(B) சுவையோடு கவிஞர் தமது கருத்தைச் சொல்வதற்கு உதவுவது அணி
(C) கவிஞர் தமது கருத்தைச் சுவையோடு சொல்வதற்கு உதவுவது அணி
(D) அணி தமது கருத்தைச் சுவையோடு கவிஞர் சொல்வதற்கு உதவுவது
(E) விடை தெரியவில்லை

82. பிறவினைச் சொற்றொடரைக் காண்க.

(A) மாலை அணிந்தான்
(B) மாலை அணிவித்தான்
(C) மாலை அணிந்து கொண்டான்
(D) மாலை அணிந்து வந்தான்
(E) விடை தெரியவில்லை

Adda247 GET IT ON Google Play

83. வாக்கிய அமைப்பினைக் கண்டறிக.

"நான் இந்த வீட்டைக் கட்டினேன்" என்பது

(A) எதிர்வினை வாக்கியம்
(B) பிறவினை வாக்கியம்
(C) செய்வினை வாக்கியம்
(D) செயப்பாட்டுவினை வாக்கியம்
(E) விடை தெரியவில்லை

84. எவ்வகை வாக்கியம் எனக் கண்டெழுதுதல் - தன்வினை, பிறவினை, செய்வினை, செயப்பாட்டுவினை வாக்கியங்களைக் கண்டெழுதுதல்.

வாக்கிய அமைப்பினைக் கண்டறிக.

அப்துல் நேற்று வருவித்தான்.

(A) தன்வினை
(B) பிறவினை
(C) செய்வினை
(D) செயப்பாட்டுவினை
(E) விடை தெரியவில்லை

85. 'மயில்' என்பதற்கு பொருந்தி வரும் சொல் எதுவெனக் கண்டறிக.

(A) அகவியது
(B) கூவியது
(C) கொஞ்சியது
(D) கரைந்தது
(E) விடை தெரியவில்லை

86. 'வண்டு' என்பதுடன் பொருந்தி வரும் ஒலிமரபுச் சொல்லைக் கண்டறிக.

(A) ரீங்காரமிடும்
(B) உறுமும்
(C) இசைக்கும்
(D) முரலும்
(E) விடை தெரியவில்லை

Adda247 GET IT ON Google Play

87. சரியான இணைப்புச் சொல்லை நிரப்புக.

எமது மக்கள், இந்தப் பூமியை எப்பொழுதும் மறப்பதேயில்லை. ———————— இதுவே எமக்குத் தாயாகும்.

(A) ஏனெனில்
(B) அதனால்
(C) ஆகையால்
(D) எனவே
(E) விடை தெரியவில்லை

88. சரியான இணைப்புச் சொல்லை தெரிவு செய்க.

நான் ஏற்கனவே சென்ற இடம்தான். ———————— அச்சம் ஒன்றும் இல்லை.

(A) ஆதலால்
(B) ஆனால்
(C) ஆயினும்
(D) ஏனெனில்
(E) விடை தெரியவில்லை

89. சரியான இணைப்புச் சொல் எழுதுக.

நாம் இனிய சொற்களைப் பேச வேண்டும் ———————— துன்பப்பட வேண்டும்.

(A) அதனால்
(B) எனவே
(C) இல்லையென்றால்
(D) எனில்
(E) விடை தெரியவில்லை

90. கலைச்சொல் அறிக.

Monolingual

(A) மெய்யெழுத்து
(B) ஒரு மொழி
(C) உரையாடல்
(D) கலந்துரையாடல்
(E) விடை தெரியவில்லை

Adda247 GET IT ON Google Play

91. ஆங்கிலச் சொல்லுக்கு நேரான தமிழ் கலைச்சொல்லை எழுதுக.

'Whirlwind'

(A) சூறாவளி
(B) நிலக்காற்று
(C) பெருங்காற்று
(D) சுழல் காற்று
(E) விடை தெரியவில்லை

92. சரியான கலைச்சொல்லைத் தேர்க.

CONICAL STONE

(A) குமிழிக்கல்
(B) நீர் மேலாண்மை
(C) பாசனத் தொழில் நுட்பம்
(D) வெப்பமண்டலம்
(E) விடை தெரியவில்லை

93. ஒரு – ஓர் – சரியான வகையில் அமைந்த தொடரைக் கண்டறிக.

(A) ஒரு இரவும் ஓர் பகலும் சேர்ந்தது ஒரு நாள்
(B) ஓர் இரவும் ஒரு பகலும் சேர்ந்தது ஒரு நாள்
(C) ஒரு இரவும் ஒரு பகலும் சேர்ந்தது ஓர் நாள்
(D) ஓர் இரவும் ஓர் பகலும் சேர்ந்தது ஓர் நாள்
(E) விடை தெரியவில்லை

94. பிழை திருத்துதல்.

சரியான எண்ணடையைத் தேர்ந்தெடு.

(A) ஒரு அடர்ந்து காடு
(B) ஒன்று அடர்ந்த காடு
(C) ஓர் அடர்ந்த காடு
(D) ஒன்னு அடர்ந்த காடு
(E) விடை தெரியவில்லை

Adda247 GET IT ON Google Play

95. கீழ்காணும் தொடர்களில் [ஒரு – ஓர்] சரியாக அமைந்த தொடர் எது?

(A) ஓர் தெய்வீக காலைப்பொழுது
(B) ஓர் இனிய காலைப்பொழுது
(C) ஒரு அழகிய காலைப்பொழுது
(D) ஒரு இனிய காலைப்பொழுது
(E) விடை தெரியவில்லை

கீழ்க்கண்ட பத்தியைப் படித்து வினாவிற்குரிய சரியான விடையைத் தேர்ந்தெடு.

தமிழர் நாகரிக வளர்ச்சியில் சிற்பம் கல்லில் வடித்த கவிதைகள் எனலாம். கண்ணையும் கருத்தையும் கவரும் வகையில் அமைக்கும் கலையே சிற்பக்கலை. சிற்பக்கலை பற்றி திவாகர - நிகண்டு மணிமேகலை போன்றவற்றில் குறிப்புகள் காணப்படுகின்றன. பல்லவர் காலத்து தூண்களில் சிங்கம், யாளி, தாமரை மலர் போன்ற சிற்பங்கள் இருந்தன. திருச்சி மலைக்கோட்டை, மாமல்லபுரம் காஞ்சிபுரம் போன்ற இடங்களில் பல்லவர் கால சிற்பம் கலைநுட்பத்துடன் அமைந்துள்ளன. பல்லவர் கால குடைவரைக் கோவில்களில் நுழைவாயில் இரு புறங்களிலும் காவலர் நிற்பது போன்ற சிற்பங்கள் படைக்கப்பட்டன.

96. சிற்பம் கல்லில் வடித்த ———————— எனலாம்.

(A) கவிதை
(B) கட்டுரை
(C) படம்
(D) காட்சி
(E) விடை தெரியவில்லை

97. திவாகர நிகண்டுவில் சொல்லப்பட்ட கலை எது?

(A) சிற்பம்
(B) ஓவியம்
(C) கட்டிடம்
(D) வரைகலை
(E) விடை தெரியவில்லை

Adda247 GET IT ON Google Play

98. தூண்களில் காணப்படும் சிற்பங்கள் எவை?

(A) தாழி, காளை
(B) புலி, கரடி
(C) சிங்கம், யாளி
(D) மீன், வில்
(E) விடை தெரியவில்லை

99. காவலர் நிற்பது போன்ற சிற்பம் எவ்வகைக் கோவில்களில் செதுக்கப்பட்டன?

(A) கற்கோவில்
(B) பொற்கோவில்
(C) கட்டிடக் கோவில்
(D) குடைவரைக் கோவில்
(E) விடை தெரியவில்லை

100. திருச்சி மலைக் கோட்டையில் காணப்படும் சிற்பம் யாருடைய காலம்?

(A) சேரர்
(B) சோழர்
(C) பாண்டியர்
(D) பல்லவர்
(E) விடை தெரியவில்லை

Adda247

Adda247 GET IT ON Google Play

பகுதி-ஆ (பொது அறிவு)

Part-B (General Studies)

வினாக்கள்	: 101–200	மொத்த மதிப்பெண்கள்	: 150
Questions	: 101–200	Total Marks	: 150

101. The system of classification proposed by Carolus Linnaeus is
கரோலஸ் லின்னேயஸ் முன்மொழிந்த வகைப்பாட்டு முறை எது?

(A) Natural system
இயற்கை முறை

(B) Phylogenetic system
இனப்பரிணாம வழி முறை

(C) Modern system
அண்மைக்கால முறை

(D) Artificial system
செயற்கை முறை

(E) Answer not known
விடை தெரியவில்லை

Adda247

Adda247 GET IT ON Google Play

102. Identify the incorrect statement with reference to Prokaryotic cell.

ப்ரோகேரியாட்டிக் செல் குறித்து தவறான கூற்றினை கண்டுபிடிக்கவும்.

(A) Lack of membrane bound genetic material
சவ்வினால் சூழப்பட்ட மரபணுப் பொருள் கிடையாது

(B) Presence of 70S Ribosomes
70S வகை ரைபோசோம்கள் காணப்படுகிறது

(C) Presence of Mesosomes
மீசோசோம்கள் காணப்படுகிறது

(D) Presence of membrane bound organelles like chloroplast and mitochondria
சவ்வினால் சூழப்பட்ட செல் உறுப்புகளான பசுங்கணிகம், மற்றும் மைட்டோகாண்டிரிய காணப்படுகிறது

(E) Answer not known
விடை தெரியவில்லை

Adda247

Adda247 GET IT ON Google Play

103. Choose the one which is not a Heptahydrate.

கீழ்க்காண்பனவற்றில் எது ஹெப்டா ஹைடிரேட் அல்ல?

(i) Green vitriol
பச்சை விட்டிரியால்

(ii) White vitriol
வெள்ளை விட்டிரியால்

(iii) Blue vitriol
நீல விட்டிரியால்

(iv) Red vitriol
சிவப்பு விட்டிரியால்

(A) (i) and (ii) only
(i) மற்றும் (ii) மட்டும்

(B) (iii) only
(iii) மட்டும்

(C) (iv) only
(iv) மட்டும்

(D) (iii) and (iv) only
(iii) மற்றும் (iv) மட்டும்

(E) Answer not known
விடை தெரியவில்லை

Adda247 GET IT ON Google Play

104. The insecticides that act as a nerve poison is

நரம்பு நஞ்சாகச் செயல்படும் பூச்சி கொல்லி ———— ஆகும்.

(A) Endrin
எண்ட்ரின்

(B) Ethylene dichloride
எத்திலீன் டை குளோரைடு

(C) Malathion
மாலதியான்

(D) Lead Arsenite
ஈய ஆர்சினைட்

(E) Answer not known
விடை தெரியவில்லை

105. In the body wall of ascaris, the correct sequence of layers from outside towards inner side is

உருளைப்புழு உடல் சுவரில், வெளியில் இருந்து உள் பக்கமாக உள்ள அடுக்குகளின் சரியான வரிசை

(A) Cuticle, epidermis, longitudinal muscles
க்யூட்டிகல், மேல்தோல், நீளமான தசைகள்

(B) Cuticle, epidermis, longitudinal and circular muscles
க்யூட்டிகல், மேல்தோல், நீளமான தசைகள் மற்றும் வட்ட தசைகள்

(C) Epidermis, longitudinal and circular muscles, cuticle
மேல்தோல், நீளமான மற்றும் வட்ட தசைகள், க்யூட்டிகல்

(D) Epidermis, cuticle, longitudinal muscles
மேல்தோல், க்யூட்டிகல், நீளமான தசைகள்

(E) Answer not known
விடை தெரியவில்லை

Adda247 GET IT ON Google Play

106. Which of the following statement will fit for Lamprey?

கீழ்க்கண்டவற்றுள் எந்தக் கூற்று லாம்ப்ரேக்கு பொருத்தமாக அமையும்?

(i) Lives in sea and migrates to the rivers for spawning

கடலில் வாழ்கிறது மற்றும் முட்டையிடுவதற்காக நதிக்கு வலசை செல்கிறது

(ii) Endoparasites

அக ஒட்டுண்ணிகள்

(iii) Jawless animal

தாடையற்ற விலங்கு

(A) (i) and (ii) only

(i) மற்றும் (ii) மட்டும்

(B) (ii) only

(ii) மட்டும்

(C) (i) and (iii) only

(i) மற்றும் (iii) மட்டும்

(D) (iii) only

(iii) மட்டும்

(E) Answer not known

விடை தெரியவில்லை

Adda247

Adda247 GET IT ON Google Play

107. Read the following passage and answer the item that follows.

Populations that occupy separate geographical areas. Because of their geographical separation, they can not interbreed, but would be expected to do so if the geographic barrier between them were removed. The separated populations evolve independently and adapt to their respective environments, generating reproductive barriers between them as a result of their separate evolutionary paths.

This passage is insisting.

பின்வரும் பத்தியை படித்து, அதற்கான கேள்விக்கு பதிலளிக்கவும்.

உயிரினங்கள் தனித்தனி புவியியல் பகுதிகளை ஆக்கிரமித்துள்ளன. அவற்றின் புவியியல் பிரிவின் காரணமாக அவை இனக்கலப்பு செய்ய முடியாது, ஆனால் அவற்றுக்கிடையேயான புவியியல் தடை நீக்கப்பட்டால் அவ்வாறு நடக்குமென்று எதிர்பார்க்கப்படும். பிரிக்கப்பட்ட உயிரினங்கள் சுயாதீனமாக உருவாகிறது மற்றும் அந்தந்த சூழலுக்கு ஏற்றது, தனித்தனியான பரிணாமப் பாதைகளின் விளைவாக அவற்றுக்கிடையே இனப்பெருக்கத் தடைகளை உருவாக்குகிறது.

இந்தப் பத்தி எதை வலியுறுத்துகிறது.

(A) Allopatric speciation
வேற்றிட உயிரினத் தோற்றம்

(B) Peripatric speciation
குற்றினத் தோற்றம்

(C) Sympatric speciation
ஓரிட உயிரினத் தோற்றம்

(D) Parapatric speciation
இணை வாழிடச் சிறப்பினைத் தோற்றம்

(E) Answer not known
விடை தெரியவில்லை

Adda247 GET IT ON Google Play

108. Arrange the hormones in order during the female reproductive cycle.
பெண் இனப்பெருக்க சுழற்சியின் வரிசையில் ஹார்மோன்களை வரிசைப்படுத்தவும்.

(1) Luteinizing hormone
லுடினைசிங் ஹார்மோன்

(2) Progesterone
புரோஜெஸ்ட்டிரோன்

(3) Prolactin
ப்ரோலாக்டின்

(4) Follicle stimulating hormone
கருமுட்டை தூண்டும் ஹார்மோன்

(A) 2, 4, 1, 3
(B) 4, 1, 2, 3
(C) 3, 4, 1, 2
(D) 1, 4, 2, 3
(E) Answer not known
விடை தெரியவில்லை

Adda247

Adda247 GET IT ON Google Play

109. Name the plant developed for an innovative low-volume fixed model for biogas production by the Vivekananda Kendra of Tamilnadu.

தமிழக விவேகானந்தா கேந்திராவின் புதிய முறை உயிரி வாயுவினை உற்பத்தி செய்யும் மாதிரி சாதனமானது ———— என்று அழைக்கப்படுகிறது.

(A) Shakthi Surabhi
சக்தி சுரபி

(B) Shakthi Tamil Nadu
சக்தி தமிழ் நாடு

(C) Shakthi India
சக்தி இந்தியா

(D) Waste to energy
கழிவில் இருந்து ஆற்றல்

(E) Answer not known
விடை தெரியவில்லை

110. Vallanadu wildlife sanctuary is located at

வளநாடு வனவிலங்கு சரணாலயம் எங்கு அமைந்துள்ளது?

(A) Coimbatore
கோயம்புத்தூர்

(B) Thoothukudi
தூத்துக்குடி

(C) Erode
ஈரோடு

(D) Ooty
ஊட்டி

(E) Answer not known
விடை தெரியவில்லை

Adda247 GET IT ON Google Play

111. Which of the following are incorrectly paired?

கீழ்க்காண்பவற்றுள் எவை தவறாக இணைந்துள்ளன?

1.	Gaganyaan project	–	DFRS
	ககன்யான் திட்டம்	–	DFRS
2.	Chandrayaan 2	–	CES
	சந்திராயான் 2	–	CES
3.	Communication satellite	–	GSAT-24
	தகவல் தொடர்பு செயற்கைகோள்	–	GSAT-24
4.	Small satellite launch vehicle	–	SSLV-D1/EOS-02
	சிறிய செயற்கைகோள் ஏவு வாகனம்	–	SSLV-D1/EOS-02

(A) 1 and 2
1 மற்றும் 2

(B) 2 and 4
2 மற்றும் 4

(C) 3 and 4
3 மற்றும் 4

(D) 2 and 3
2 மற்றும் 3

(E) Answer not known
விடை தெரியவில்லை

Adda247

Adda247 GET IT ON Google Play

112. Which of the following statements are mentioned in National sports policy of 2001?

பின்வருவனவற்றுள் எவை 2001-ஆம் ஆண்டு தேசிய விளையாட்டு கொள்கையில் இடம்பெற்ற கூற்றுகள்?

(i) Upgradation and development of infrastructure

உள்கட்டமைப்பை முன்னேற்றுதல் மற்றும் மேம்படுத்துதல்

(ii) Incentives to promote sports

ஊக்கத்தொகைகள் மூலம் விளையாட்டுகளை முன்னேற்றுவது

(iii) Enhance participation of women, scheduled Tribes and rural youths

பெண்கள், பழங்குடியினர் மற்றும் கிராமப்புற இளைஞர்களின் பங்கேற்பினை மேம்படுத்துதல்

(iv) Creating more sports universities

அதிக அளவில் விளையாட்டுப் பல்கலைக்கழகங்களை உருவாக்குதல்

(A) (i) and (ii) only
(i) மற்றும் (ii) மட்டும்

(B) (i), (ii) and (iv) only
(i), (ii) மற்றும் (iv) மட்டும்

(C) (i) and (iv) only
(i) மற்றும் (iv) மட்டும்

(D) (i), (ii) and (iii) only
(i), (ii) மற்றும் (iii) மட்டும்

(E) Answer not known
விடை தெரியவில்லை

Adda247 GET IT ON Google Play

113. Insulin was discovered by

இன்சுலினை முதன் முதலாக கண்டறிந்தவர்கள்

(A) Alex and Nicholas
அலெக்ஸ் மற்றும் நிகோலஸ்

(B) Mayer and Wilson
மேயர் மற்றும் வில்சன்

(C) Banting and Best
பேண்டிங் மற்றும் பெஸ்ட்

(D) Robert and Jacob
ராபர்ட் மற்றும் ஜேக்கப்

(E) Answer not known
விடை தெரியவில்லை

Adda247

Adda247 GET IT ON Google Play

114. Identify the wrongly matched pair

தவறாக பொருந்தப்பட்ட இணையை அடையாளம் காண்க

1. Bodoland people's front – Jharkhand

போடோலாந்த் மக்கள் இயக்கம் – ஜார்கண்ட்

2. Hill state people's democratic party – Assam

மலை மாநில மக்கள் ஜனநாயகக் கட்சி – அஸ்ஸாம்

3. Lok Jansakthi party – Bihar

லோக் ஜனசக்தி கட்சி – பீகார்

4. Rashtriya Loktantrik party – Rajasthan

ராஷ்ரிய லோக்தந்த்ரிக் கட்சி – ராஜஸ்தான்

(A) 1 and 3
1 மற்றும் 3

(B) 2 and 4
2 மற்றும் 4

(C) 1 and 2
1 மற்றும் 2

(D) 3 and 4
3 மற்றும் 4

(E) Answer not known
விடை தெரியவில்லை

Adda247 GET IT ON Google Play

115. Match the political parties with their founding years.
அரசியல் கட்சிகளை அவைகள் உருவாக்கப்பட்ட வருடங்களுடன் பொருத்தவும்.

(a)	Indian National congress இந்திய தேசிய காங்கிரஸ்	1.	2013 2013
(b)	All India Trinamool congress அகில இந்தியா திரிணமூல் காங்கிரஸ்	2.	1925 1925
(c)	National people's party தேசிய மக்கள் கட்சி	3.	1885 1885
(d)	Communist Party of India (CPI) இந்திய கம்யூனிஸ்ட் கட்சி (CPI)	4.	1998 1998

	(a)	(b)	(c)	(d)
(A)	2	3	4	1
(B)	3	4	1	2
(C)	3	2	1	4
(D)	1	4	3	2

(E) Answer not known
விடை தெரியவில்லை

Adda247

Adda247 GET IT ON Google Play

116. Choose the rightly matched pair.
கீழே கொடுக்கப்பட்டள்ளவற்றுள் சரியான பொருத்தங்களைத் தேர்வு செய்க

	River நதிகள்		Length in Km நீளம் (கிமீ)
(a)	Godaveri கோதாவரி	1.	1565 1565
(b)	Krishna கிருஷ்ணா	2.	1400 1400
(c)	Narmada நர்மதை	3.	1310 1310
(d)	Mahanadi மகாநதி	4.	1205 1205

(A) 1 and 3 are correct
1 மற்றும் 3 சரி

(B) 1 and 2 are correct
1 மற்றும் 2 சரி

(C) 2 and 3 are correct
2 மற்றும் 3 சரி

(D) 3 and 4 are correct
3 மற்றும் 4 சரி

(E) Answer not known
விடை தெரியவில்லை

Adda247 GET IT ON Google Play

117. Which among the following separates greater and lesser Himalaya?

பின்வருபவைகளில் எது இமயமலையின் அதிக உயரமுள்ள பகுதிகளையும் குறைந்த உயரமுள்ள பகுதிகளையும் பிரிக்கிறது?

(A) Karol Basin
கரோல் நீர்வடிகால்

(B) Main central thrust
மத்தியப் பெரும் உந்தம்

(C) Dun valley
டூன் பள்ளத்தாக்கு

(D) Kathmandu valley
காட்மாண்டு பள்ளத்தாக்கு

(E) Answer not known
விடை தெரியவில்லை

118. Which one of the following Indian states is the leading producer of silver?

கீழ்கண்ட இந்திய மாநிலங்களில் வெள்ளி உற்பத்தியில் முதல் இடம் பிடிக்கும் மாநிலம் எது?

(A) Andhra Pradesh
ஆந்திரப் பிரதேசம்

(B) Tamil Nadu
தமிழ்நாடு

(C) Kerala
கேரளா

(D) Bihar
பீஹார்

(E) Answer not known
விடை தெரியவில்லை

Adda247 GET IT ON Google Play

119. Which one is the Poineer satellite of India?

இந்தியாவின் அறிமுக செயற்கை கோள் எது?

(A) Bhaskara
பாஸ்கரா

(B) Aryabhata
ஆர்யபட்டா

(C) PSLV
பி எஸ் எல் வி

(D) INSAT
இன்சாட்

(E) Answer not known
விடை தெரியவில்லை

Adda247

Adda247 GET IT ON Google Play

120. Consider the following statements and choose the right option for what under – population means

பின்வரும் வாக்கியங்களை கவனமாகக் கருத்தில் கொண்டு கொடுக்கப்பட்டுள்ளனவற்றுள் "குறைந்த மக்கள் தொகை" குறித்து சரியான வாக்கியத்தை தேர்ந்தெடு

Statement 1 : A situation where the number of people that can be supported is the same as the available resources

வாக்கியம் 1 : ஒரு குறிப்பிட்ட இடத்தில் காணப்படும் வளங்களும் மக்கள் தொகையும் சரியான விகிதத்தில் காணப்படுவது

Statement 2 : A situation where by the population is considered too large for the available resources

வாக்கியம் 2 : ஒரு குறிப்பிட்ட இடத்தில். காணப்படும் வளங்களைவிட மக்கட்தொகை மிகுதியாக காணப்படுவது

Statement 3 : A situation where the population is less than the available resources of a country.

வாக்கியம் 3 : ஒரு குறிப்பிட்ட இடத்தில் காணப்படும் வளங்களைவிட மக்கட்தொகை குறைந்து காணப்படுதல்

(A) Statement I, II and III are right
வாக்கியங்கள் I, II மற்றும் III சரி

(B) Statement I is correct and II and III are incorrect
வாக்கியம் I சரி II மற்றும் III தவறு

(C) Statement II is correct and I and III are incorrect
வாக்கியம் II சரி I மற்றும் III தவறு

(D) Statement III is correct and I and II are incorrect
வாக்கியம் III சரி I மற்றும் II தவறு

(E) Answer not known
விடை தெரியவில்லை

Adda247 GET IT ON Google Play

121. In whose reign did the Sultanate reach its maximum geographical limit?

எந்த சுல்தானியர் ஆட்சியில் மிக அதிகமான நிலப்பரப்பு அரசாட்சியின் எல்லையாக இருந்தது?

(A) Ala-Ud-Din Khilji
அலாவுதின் கில்ஜி

(B) Mubarak Shah Khilji
முபாரக் ஷா கில்ஜி

(C) Muhammed-Bin-Tughlak
முகம்மது-பின்-துக்ளக்

(D) Ghiyasuddin Tugalak
கியாசுதின் துக்ளக்

(E) Answer not known
விடை தெரியவில்லை

Adda247

Adda247 GET IT ON Google Play

122. Which of the following statements are true about the Harappan People?
ஹரப்பன் மக்களைப் பற்றிய பின்வரும் கூற்றுகளில் எது/எவை உண்மை?

(i) The Harappans were the Phallus Worshippers.
ஹரப்பன்கள் ஃபாலஸ்–ஐ வழிபடுபவர்கள்.

(ii) They worshipped gods in the form of human beings.
அவர்கள் மனித உருவில் தெய்வங்களை வழிபட்டனர்.

(iii) They placed their gods in temples.
அவர்கள் தங்கள் தெய்வங்களைக் கோவில்களில் வைத்தார்கள்.

(A) (i) only
(i) மட்டும்

(B) (i) and (iii) only
(i) மற்றும் (iii) மட்டும்

(C) (i) and (ii) only
(i) மற்றும் (ii) மட்டும்

(D) (ii) and (iii) only
(ii) மற்றும் (iii) மட்டும்

(E) Answer not known
விடை தெரியவில்லை

Adda247

Adda247 GET IT ON Google Play

123. Name the Mughal ruler who initiated a programme of building sea-going vessels.

கடல் செல்கலன் கட்டும் திட்டத்தை முன்னெடுத்த முகலாய மன்னர் பெயர்

(A) Babur
பாபர்

(B) Akbar
அக்பர்

(C) Shahjahan
ஷாஜஹான்

(D) Aurangazeb
ஔரங்கசீப்

(E) Answer not known
விடை தெரியவில்லை

124. Name the rulers who had organized a military department called Kandachara.

"கண்டசாரா" என்றழைக்கப்படும் ஒழுங்கான ராணுவத்துறையினை கொண்டிருந்த அரசர்கள்

(A) Vijayanagar rulers
விஜயநகர ஆட்சியாளர்கள்

(B) Bahmini Sultans
பாமினி சுல்தான்கள்

(C) Marathas
மராத்தியர்கள்

(D) Mughals
மொகலாயர்கள்

(E) Answer not known
விடை தெரியவில்லை

Adda247 GET IT ON Google Play

125. The principle construction material used by Shahjahan to built Jumma Masjit at Delhi

ஷாஜஹான் டெல்லியில் ஜூம்மா மசூதியினை கட்டப் பயன்படுத்திய அடிப்படை கட்டுமானப் பொருள் எது?

(A) Yellow Sand Stone
மஞ்சள் மணற்கல்

(B) Red Sand Stone
சிவப்பு மணற்கல்

(C) Black Sand Stone
கருப்பு மணற்கல்

(D) Metal
உலோகம்

(E) Answer not known
விடை தெரியவில்லை

Adda247

Adda247 GET IT ON Google Play

126. Which of the given statements is/are correct?

பின்வரும் கூற்றுகளில் எது சரியான கூற்று/கூற்றுகள் என்பதை எடுத்து எழுதுக?

(i) Amir Khusroe, Abul Fazal, Ziauddin Barani were famous persian Historians in Medieval period.

அமீர் குஸ்ரு, அபுல் பாஸல், ஜியாவுதீன் பரணி ஆகியோர், இடைக்கால பாரசீக வரலாற்று ஆசிரியர்கள்

(ii) Tughlaq Nama, Akbar Nama, Tarik Firoz Shahi are the books written by them respectively.

துக்ளக் நாமா, அக்பர் நாமா, தாரிக் ஃபிரோஷாகி ஆகிய நூல்கள் இவர்களால் முறையே எழுதப்பட்டவை ஆகும்.

(A) (i) and (ii) are wrong
(i) மற்றும் (ii) தவறு

(B) (i) correct (ii) wrong
(i) சரி (ii) தவறு

(C) Both (i), (ii) are correct
(i) மற்றும் (ii) சரி

(D) (i) wrong (ii) correct
(i) தவறு (ii) சரி

(E) Answer not known
விடை தெரியவில்லை

Adda247

Adda247 GET IT ON Google Play

127. Match List I with List II and select the correct answer :

பட்டியல் Iஐ பட்டியல் II – உடன் பொருத்தி சரியான விடையை தேர்தெடுத்து எழுதுக :

List I பட்டியல் I	List II பட்டியல் II
(a) Vishakhadatta விஸாகதத்தர்	1. Nitisastra நீதி சாஸ்திரம்
(b) Kamandaka காமாந்தகர்	2. Niyaya Bhashya நியாய பாஷ்யம்
(c) Asanga அஸங்கர்	3. Mudraraksha முத்ர ராக்ஷஷம்
(d) Vatsyayana வாஸ்த்யாயனர்	4. Bhumi Sastra பூமி சாஸ்திரம்

	(a)	(b)	(c)	(d)
(A)	4	2	1	3
(B)	3	1	4	2
(C)	3	2	1	4
(D)	1	3	2	4

(E) Answer not known
விடை தெரியவில்லை

Adda247 GET IT ON Google Play

128. Devi Chandra Guptam deals with the life history of

தேவி சந்திர குப்தம் யாருடைய வாழ்க்கை வரலாற்றை பற்றி கூறுகிறது?

(A) Chandra Gupta I
முதலாம் சந்திர குப்தர்

(B) Chandra Gupta II
இரண்டாம் சந்திர குப்தர்

(C) Samudra Gupta
சமுத்திர குப்தர்

(D) Skanda Gupta
ஸ்கந்த குப்தர்

(E) Answer not known
விடை தெரியவில்லை

129. Which one of the following is NOT a qualification to become a President?

கீழ்க்காண்பவற்றில் எது குடியரசுத் தலைவர் ஆவதற்கான தகுதி கிடையாது?

(A) He must have completed 35 years of age
35 வயது நிறைவு செய்தவராக இருக்க வேண்டும்

(B) He must be qualified to become a member of Rajya Sabha
மாநிலங்களவை உறுப்பினர் ஆவதற்கான தகுதியைப் பெற்றிருக்க வேண்டும்

(C) He must be a citizen of India
இந்தியக் குடிமகனாக இருக்க வேண்டும்

(D) He should not hold any office of profit
ஆதாயம் தரும் பதவி ஏதும் வகிக்கக் கூடாது

(E) Answer not known
விடை தெரியவில்லை

Adda247 GET IT ON Google Play

130. What sort of democracy would the Right to Information promote?

எவ்வகையான மக்களாட்சி முறையைத் தகவல் அறியும் உரிமை வளர்த்தெடுக்கக் கூடும்?

(A) Direct democracy
நேரடியான மக்களாட்சி

(B) Representative democracy
பிரதிநிதித்துவ மக்களாட்சி

(C) Procedural democracy
நடைமுறைசார்ந்த மக்களாட்சி

(D) Participatory democracy
பங்கேற்பு மக்களாட்சி

(E) Answer not known
விடை தெரியவில்லை

131. The states Reorganisation commission was appointed in the year

மாநிலங்களின் மறு சீர் அமைப்பு ஆணையம் அமைக்கப்பட்ட ஆண்டு

(A) 1953
(B) 1960
(C) 1950
(D) 1952
(E) Answer not known
விடை தெரியவில்லை

Adda247

Adda247 GET IT ON Google Play

132. Which one of the following rights was described by Dr. B.R. Ambedkar as the heart and soul of the constitution?

பின்வருவனவற்றுள் எது Dr. B.R. அம்பேத்காரால் அரசியலமைப்பின் இதயம் மற்றும் ஆன்மா என விவரிக்கப்பட்டது?

(A) Right to freedom of Religion
மதச்சுதந்திரத்திற்கான உரிமை

(B) Right to property
சொத்துரிமை

(C) Right to Equality
சமத்துவத்திற்கான உரிமை

(D) Right to constitutional Remedies
அரசியலமைப்புத் தீர்வுகளுக்கான உரிமை

(E) Answer not known
விடை தெரியவில்லை

133. The Verma committee on Fundamental Duties of citizens submitted its report in the year

குடிமக்களின் அடிப்படைக் கடமைகள் தொடர்பான வர்மா குழுவின் அறிக்கை ஒப்படைக்கப்பட்ட ஆண்டு

(A) 1997
(B) 1998
(C) 1999
(D) 2000
(E) Answer not known
விடை தெரியவில்லை

Adda247 GET IT ON Google Play

134. Which of the following statements about Right to Information is correct?

தகவல் பெறும் உரிமை சட்டத்தைப் பற்றி பின்வருவனவற்றுள் எது சரியானது?

(A) All public Authorities covered under RTI must appoint their Public Information officer

தகவல் அறியும் உரிமை சட்டத்தின் கீழ் உள்ள அனைத்து அரசு அதிகாரிகளும், பொது தகவல் அலுவலரை நியமிக்க வேண்டும்

(B) The RTI was adopted by the Indian Parliament in 2004

தகவல் அறியும் உரிமை சட்டம் இந்திய பாராளு மன்றத்தில் 2004 இல் இயற்றப்பட்டது

(C) The PIO has to reply the request within 35 days

பொது தகவல் அலுவலர் கோரிக்கைகளுக்கான பதிலை 35 நாட்களுக்குள் தரவேண்டும்

(D) The nominal fees for filing a request is Rs. 25

கோரிக்கைகளை தாக்கல் செய்ய குறைந்த பட்சக் கட்டணம் ரூ. 25 ஆகும்

(E) Answer not known

விடை தெரியவில்லை

135. The number of members of the Rajya Sabha, nominated by president of India are

இந்திய குடியரசுத்தலைவரால் ராஜ்யசபையில் நியமிக்கப்படும் உறுப்பினர்களின் எண்ணிக்கை ———— ஆகும்.

(A) 2
(B) 10
(C) 12
(D) 15
(E) Answer not known

விடை தெரியவில்லை

Adda247 GET IT ON Google Play

136. Consider the following statements

கீழ்கண்ட கூற்றுக்களை ஆராய்க

(i) Functions of State Human Rights Commission are mainly recommendatory in Nature

மாநில மனித உரிமை கழகத்தின் செயல்பாடுகள் அடிப்படையில் ஆலோசனை அமைப்பாக செயல்படுகிறது

(ii) The recommendation of State Human Rights Commission are binding on the State Government

மாநில மனித உரிமை கழகத்தின் ஆலோசனையானது மாநில அரசாங்கத்துடன் பிணைந்திருக்கக் கூடியது.

Which of the statement given above is/are correct?

மேற்கண்ட கூற்றுகளில் எது/எவை சரியானவை?

(A) (i) only
(i) சரி

(B) (ii) only
(ii) சரி

(C) Both (i) and (ii)
(i) மற்றும் (ii) சரி

(D) None
எதுவுமில்லை

(E) Answer not known
விடை தெரியவில்லை

Adda247

Adda247 GET IT ON Google Play

137. The Relationship between gross domestic product and unemployment is represented by

மொத்த உள்நாட்டு உற்பத்தி மற்றும் வேலையின்மைக்கு இடையே உள்ள தொடர்பை எடுத்துக்காட்டுவது

(A) Gini coefficient
கினி கெழு

(B) Okun's Law
ஒகுன்ஸ் விதி

(C) Lorenz curve
லாரன்ஸ் வளைகோடு

(D) Phillips Curve
பிலிப்ஸ் வளைகோடு

(E) Answer not known
விடை தெரியவில்லை

Adda247

Adda247 GET IT ON Google Play

138. The principles of income tax of the Govt. of India based on

இந்திய அரசின் வருமான வரி கொள்கையானது இதன் அடிப்படையில் அமைந்துள்ளது

(i) Ability to pay

செலுத்தும் திறன்

(ii) Taxable capacity

வரி தாங்கும் திறன்

(iii) Canon of equality

சமத்துவ விதி

Select the correct answer by using the codes given below:

குறியீடுகளைப் பயன்படுத்தி சரியான விடையைத் தெரிவு செய்க.

(A) (i) and (ii) are correct
(i) மற்றும் (ii) சரியானவை

(B) (ii) and (iii) are correct
(ii) மற்றும் (iii) சரியானவை

(C) (i) only is correct
(i) மற்றும் சரியானது

(D) (iii) alone is correct
(iii) மற்றும் சரியானது

(E) Answer not known
விடை தெரியவில்லை

Adda247 GET IT ON Google Play

139. In India GST came into effect from

இந்தியாவில் ஜிஎஸ்டி ———— முதல் நடைமுறைக்கு வந்தது

(A) 1 July 2014
1 ஜூலை 2014

(B) 1 July 2016
1 ஜூலை 2016

(C) 1 July 2017
1 ஜூலை 2017

(D) 1 July 2015
1 ஜூலை 2015

(E) Answer not known
விடை தெரியவில்லை

140. According to the 2011 census National Average Literacy Rate in India was

2011 மக்கட் தொகை கணக்கெடுப்பின்படி இந்தியாவில் தேசிய சராசரி எழுத்தறிவு விகிதம்

(A) 74.04%
74.04 சதவீதம்

(B) 74.02%
74.02 சதவீதம்

(C) 74.08%
74.08 சதவீதம்

(D) 74.10%
74.10 சதவீதம்

(E) Answer not known
விடை தெரியவில்லை

Adda247 GET IT ON Google Play

141. The apex bank of rural credit is

கிராமப்புறக் கடனுக்கான உச்ச வங்கி

(A) NABARD
நபார்டு

(B) RBI
ஆர்பிஐ

(C) IDBI
ஐடிபிஐ

(D) RRB
ஆர்ஆர்பி

(E) Answer not known
விடை தெரியவில்லை

Adda247

Adda247 GET IT ON Google Play

142. What was the need for land reforms in India?
இந்தியாவில் நில சீர்திருத்தங்களுக்கான அவசியம் என்ன?

(i) Agricultural holding was get divided
விவசாய நிலம் பிரிக்கப்பட்டது

(ii) The sown area of land per person are increasing
ஒரு நபருக்கான விதைக்கப்பட்ட நிலத்தின் பரப்பளவு அதிகரித்து வருகிறது

(iii) Productivity decreased
உற்பத்தி திறன் குறைந்து வருகிறது

(A) (i) is true but (ii) and (iii) are false
(i) மட்டும் சரி; ஆனால் (ii) மற்றும் (iii) தவறானவை

(B) (i) and (iii) are true but (ii) is false
(i) மற்றும் (iii) சரி; ஆனால் (ii) மட்டும் தவறானது

(C) (i) is false but (ii) and (iii) are true
(i) மட்டும் தவறானது; ஆனால் (ii) மற்றும் (iii) சரி

(D) All are true
அனைத்தும் சரி

(E) Answer not known
விடை தெரியவில்லை

Adda247

Adda247 GET IT ON Google Play

143. A scheme having Cultivable Command Area (CCA) of more than 10,000 hectares of irrigated area is known as

10,000 ஹெக்டேருக்கு அதிகமான விளை நிலங்களுக்கு (CCA) பாசன வசதி வழங்கும் திட்டத்தினை _____ எனலாம்.

(A) Major Irrigation Schemes
பெரிய நீர்ப்பாசனத் திட்டம்

(B) Medium Irrigation Schemes
நடுத்தர நீர்ப்பாசனத் திட்டம்

(C) Minor Irrigation Schemes
சிறிய நீர்ப்பாசனத் திட்டம்

(D) Tiny Irrigation Schemes
குறு நீர்ப்பாசனத் திட்டம்

(E) Answer not known
விடை தெரியவில்லை

Adda247

Adda247 GET IT ON Google Play

144. Which of the following statements are true about Kamaraj?
காமராஜரைப் பற்றிய பின்வரும் கூற்றுகளில் எது சரியானவை?

(i) The political guru of Kamaraj was Satyamurti
காமராஜரின் அரசியல் குரு சத்தியமூர்த்தி ஆவார்

(ii) In 1937, he was elected to the legislature from Salem
1937 இல் சேலத்திலிருந்து சட்டமன்றத்திற்குத் தேர்ந்தெடுக்கப்பட்டார்

(iii) Kundah River project came into existence due to his effort
குந்தா ஆறு திட்டம் இவர் முயற்சியால் உருவாக்கப்பட்டது

(A) (i) only
(i) ம்ட்டும்

(B) (i) and (ii) only
(i) மற்றும் (ii) மட்டும்

(C) (i) and (iii) only
(i) மற்றும் (iii) மட்டும்

(D) (ii) and (iii) only
(ii) மற்றும் (iii) மட்டும்

(E) Answer not known
விடை தெரியவில்லை

Adda247

Adda247 GET IT ON Google Play

145. Assertion [A] : "Vande Mataram" was adopted as the slogan for an agitation

கூற்று [A] : "வந்தே மாதரம்" என்பது போராட்டத்திற்கான முழக்கமாக ஏற்றுக்கொள்ளப்பட்டது

Reason [R] : It was adopted during the Swadeshi Movement in protest against partition of Bengal

விளக்கம் [R] : வங்காளப் பிரிவினைக்கு எதிரான சுதேசி இயக்கத்தின் போது ஏற்றுக்கொள்ளப்பட்டது

(A) [A] is true but [R] is false
[A] சரி ஆனால் [R] தவறு

(B) Both [A] and [R] are true, and [R] is the correct explanation of [A]
[A] மற்றும் [R] சரி, [R] என்பது [A]-வின் சரியான விளக்கமாகும்

(C) [A] is false, [R] is true
[A] தவறானது, [R] சரியானது

(D) Both [A], [R] are true, but [R] is not the correct explanation of [A]
[A] மற்றும் [R] சரியானது ஆனால் [R], [A]-வின் சரியான விளக்கமல்ல

(E) Answer not known
விடை தெரியவில்லை

Adda247

Adda247 GET IT ON Google Play

146. Which of the following statement(s) is/are true?

பின்வரும் வாக்கியம் (வாக்கியங்களில்) எவை சரியானவை?

(i) Mahakavi Bharathiar was a poineer of modern Tamil poetry and is considered one of the greatest tamil literary figures of all time

மகாகவி பாரதியார் நவீன தமிழ்க் கவிதையின் முன்னோடி மற்றும் எல்லா காலத்திலும் சிறந்த தமிழ் இலக்கியவாதிகளில் ஒருவராகக் கருதப்படுகிறார்.

(ii) Bharathiar was the forerunner of a forceful kind of drama that combined classical and contemporary elements

பாரம்பரிய மற்றும் சமகால கூறுகளை இணைத்த ஒரு வலிமையான நாடகத்தின் முன்னோடி பாரதியார் ஆவார்.

(A) (i) only
(i) மட்டும்

(B) (ii) only
(ii) மட்டும்

(C) Both (i) and (ii)
(i) மற்றும் (ii) ஆகியன

(D) None of the above
மேற்கண்ட எவையுமில்லை

(E) Answer not known
விடை தெரியவில்லை

Adda247

Adda247 GET IT ON Google Play

147. Who laid the foundation of Khadhi movement in Rajapalayam?

இராஜபாளையத்தில் காதி இயக்கத்திற்கு அடித்தளம் அமைத்தவர் இவர்

(A) I.P. Arangasamy Raja
ஐ.பி. அரங்கசாமி ராஜா

(B) Rettaimalai Srinivasan
இரட்டைமலை சீனிவாசன்

(C) T.M. Nair
டி.எம் நாயர்

(D) P.Varadarajulu
பி. வரதராஜிலு

(E) Answer not known
விடை தெரியவில்லை

Adda247

Adda247 GET IT ON Google Play

148. Choose the wrongly matched pairs.

தவறான பொருத்தங்களைத் தேர்வு செய்க.

(1) Ashtapradhan - Council of Eight Ministers
அஷ்ட்டபிரதான் - எட்டு அமைச்சர் குழு

(2) Sardeshmukhi - Tax on territories
சர்தேஷ்முகி - பிரதேச வரி

(3) Chauth - Custom duty
சவுத் - சுங்கவரி

(4) Amatya - Foreign Minister
அமத்தியா - வெளிநாட்டுத் துறை அமைச்சர்

(A) (1) and (2) are correct
(1) மற்றும் (2) சரி

(B) (3) and (4) are corrrect
(3) மற்றும் (4) சரி

(C) (2) and (3) are correct
(2) மற்றும் (3) சரி

(D) (1) and (4) are correct
(1) மற்றும் (4) சரி

(E) Answer not known
விடை தெரியவில்லை

Adda247 GET IT ON Google Play

149. At which Railway station in South Africa Gandhiji was evicted from a train?

தென்னாப்பிரிக்காவில் எந்த இரயில் நிலையத்தில் காந்தி இரயிலில் இருந்து வெளியேற்றப்பட்டார்?

(A) Pietermaritzburg
பீட்டர்மரிட்ஸ்பர்க்

(B) Johannesburg
ஜோகன்னஸ்பர்க்

(C) Kroonstad
குரூன்ஸ்டாட்

(D) Hatfield
ஹாட்ஃபீல்ட்

(E) Answer not known
விடை தெரியவில்லை

150. Name the earliest and the best known mutinies before the 'Revolt of 1857'.

1857 ஆம் ஆண்டு கிளர்ச்சிக்கு முந்தைய மற்றும் மிகவும் பிரபலமான கலகங்களில் இதுவும் ஒன்று?

(A) The Native Infantry Mutiny (1824)
பூர்வீக காலாட்படை கலகம் (1824)

(B) Indian Soldiers Mutiny at Vellore (1806)
வேலூர் இந்திய சிப்பாய்கள் கலகம் (1806)

(C) Sholapur Mutiny (1838)
ஷோலாப்பூர் கலகம் (1838)

(D) Assam Soldiers Mutiny (1824)
அசாம் சிப்பாய் கலகம் (1824)

(E) Answer not known
விடை தெரியவில்லை

Adda247 GET IT ON Google Play

151. As per the context mentioned in Kalingathupparani, the word 'Yoga' means

கலிங்கத்துப் பரணியில் குறிப்பிடப்பட்டுள்ள 'யோகா' என்ற சொல்லின் பொருள் விளக்கம்

(A) Doing exercise
உடற் பயிற்சி செய்தல்

(B) Reciting mantras
மந்திரங்கள் ஓதுதல்

(C) Worshipping
வழிபடுதல்

(D) Concentration
மனதை ஒருமுகப்படுத்துதல்

(E) Answer not known
விடை தெரியவில்லை

152. The earliest copper plate inscriptions of Cholas discovered in Tamil Nadu are

தமிழ்நாட்டில் கண்டுபிடிக்கப்பட்ட சோழர்களின் ஆரம்பகால செப்புத்தகடு கல்வெட்டுகள்

(a) Thiruvalangadu Copper Plates
திருவாலங்காடு செப்புப் பட்டயம்

(b) Velvikkudi Copper Plates
வேள்விக்குடி செப்புப் பட்டயம்

(c) Velur Palayam Plates
வேலூர்பாளையம் பட்டயம்

(d) Chinnamanur Copper Plates
சின்னமனூர் செப்புப் பட்டயம்

(A) (a) only
(a) மட்டும்

(B) (b) and (c) only
(b) மற்றும் (c) மட்டும்

(C) (a) and (c) only
(a) மற்றும் (c) மட்டும்

(D) (c) and (d) only
(c) மற்றும் (d) மட்டும்

(E) Answer not known
விடை தெரியவில்லை

Adda247 GET IT ON Google Play

153. Choose the right matches among the following:

கீழே கொடுக்கப்பட்டவற்றுள் சரியான பொருத்தங்களைத் தேர்வு செய்க.

(1)	Hindu Widow's Remarriage Act	-	1856
	இந்து விதவை மறுதிருமணச் சட்டம்	-	1856
(2)	Bengal Sati Regulation	-	1829
	வங்க சதி ஒழுங்குமுறை	-	1829
(3)	Madras Non-Brahmin Association	-	1919
	மெட்ராஸ் பிராமணர் அல்லாதோர் சங்கம்	-	1919
(4)	Hindu Religious Endowment Act	-	1821
	இந்து சமய அறநிலையச் சட்டம்	-	1821

(A) (1) and (3) are correct
(1) மற்றும் (3) மட்டும் சரி

(B) (1) and (2) are corrrect
(1) மற்றும் (2) மட்டும் சரி

(C) (2) and (3) are correct
(2) மற்றும் (3) மட்டும் சரி

(D) (3) and (4) are correct
(3) மற்றும் (4) மட்டும் சரி

(E) Answer not known
விடை தெரியவில்லை

Adda247 GET IT ON Google Play

154. Name the female speaker at the Congress Radio who possessed a startlingly rich voice and sharp expression.
காங்கிரஸ் கட்சியின் வானொலியில் பணியாற்றிய திடுக்கிடும் செய்தியை வாசிப்பதில் தேர்ச்சிப்பெற்ற மற்றும் நேர்த்தியான வார்த்தை உச்சரிப்பை கொண்ட பெண்மணி

(A) Kokila Ben
கோகிலா பென்

(B) Kamala Ben
கமலா பென்

(C) Usha Mehta
உஷா மேத்தா

(D) Anita Ben
அனிதா பென்

(E) Answer not known
விடை தெரியவில்லை

155. Which Azhwaar sang devotional songs in the guise of folk songs?
நாட்டுப் பாடல் சாயலில் பக்திப் பாடல்கள் பாடிய ஆழ்வார் யார்?

(A) Aandaal
ஆண்டாள்

(B) Thiruppan azhwaar
திருப்பாணாழ்வார்

(C) Thirumazhisai azhwaar
திருமழிசையாழ்வார்

(D) Thirumangai azhwaar
திருமங்கையாழ்வார்

(E) Answer not known
விடை தெரியவில்லை

Adda247 GET IT ON Google Play

156. Pickout the correct pair from the pairs given

கீழே கொடுக்கப்பட்டுள்ளவற்றில் சரியான இணையைத் தேர்வு செய்க.

(A) City Lights - Epic movie
சிட்டி லைட்ஸ் - காவியப்படம்

(B) The Great Dictator - Comedy Actor
தி கிரேட் டிக்டேட்டர் - கேலிச் சித்திர நடிகர்

(C) Charlie Chaplin - Award winning movie
சார்லி சாப்ளின் - சாதனைப் படம்

(D) Modern Times - Research movie
மாடர்ன் டைம்ஸ் - ஆராய்ச்சி படம்

(E) Answer not known
விடை தெரியவில்லை

157. Who wrote the book "Manumurai Kanda Vasakam"?

"மனுமுறை கண்ட வாசகம்" என்ற நூலை எழுதியவர் யார்?

(A) U. Ve. Saminathar
உ. வே. சாமிநாதர்

(B) Ramalinga Adigal
இராமலிங்க அடிகள்

(C) Dhamodar
தாமோதரர்

(D) Vaikunda Swamigal
வைகுண்ட சாமிகள்

(E) Answer not known
விடை தெரியவில்லை

Adda247 GET IT ON Google Play

158. Who was the first and the only Governor-General from Madras Presidency in the Dominion of India?

ஆதிக்க இந்தியாவின் முதல் மற்றும் சென்னை மாகாணத்தைச் சேர்ந்த ஒரே கவர்னர் ஜெனரல் யார்?

(A) C. Rajagopalachariar
சி. இராசகோபாலாச்சாரியார்

(B) R. K. Shanmugam Chetti
ஆர்.கே. சண்முகம் செட்டி

(C) M. Bhakthavatchalam
எம். பக்தவத்சலம்

(D) Lord Mountbatten
லார்ட் மவுண்ட் பேட்டன்

(E) Answer not known
விடை தெரியவில்லை

159. Ilangovadigal, who wrote silappathikaram was a

சிலப்பதிகாரத்தை இயற்றிய இளங்கோவடிகள் ஒரு

(A) Buddhist monk
புத்த துறவி

(B) Jain monk
சமணத் துறவி

(C) Hindu saint
இந்து துறவி

(D) Christian
கிருஸ்துவர்

(E) Answer not known
விடை தெரியவில்லை

Adda247 GET IT ON Google Play

160. Match the following from List I with List II and choose the correct option.

வரிசை Iல் உள்ளதை IIம் வரிசையுடன் பொருத்தி சரியான விடையைத் தேர்ந்தெடுக்கவும்.

	List I வரிசை I		List II வரிசை II
(a)	Kurinji குறிஞ்சி	1.	Indra இந்திரன்
(b)	Mullai முல்லை	2.	Murugan முருகன்
(c)	Marudam மருதம்	3.	Thirumal திருமால்
(d)	Neydal நெய்தல்	4.	Varuna வருணன்

	(a)	(b)	(c)	(d)
(A)	2	3	1	4
(B)	3	2	1	4
(C)	2	1	3	4
(D)	3	1	2	4

(E) Answer not known
விடை தெரியவில்லை

Adda247 GET IT ON Google Play

161. Choose the right answer among type which of the following statements are true about Justice Party?
நீதிக்கட்சியைப் பற்றிய பின்வரும் கூற்றுகளில் எது சரியானது என்பதை தேர்ந்தெடுக்கவும்.

(i) In order to safeguard the interest of non-Brahmins, in August 1917 to organise a Party called the South Indian Liberal Federation
பிராமணர் அல்லாதவர்களின் நலன்களைக் காக்க ஆகஸ்ட் 1917இல் தென்னிந்திய தாராளவாதக் கூட்டமைப்பு என்ற கட்சியை ஏற்பாடு செய்தார்.

(ii) South Indian Liberal Federation popularly known as Justice Party
தென்னிந்திய தாராளவாத கூட்டமைப்பு நீதிக்கட்சி என்று அறியப்படுகிறது.

(iii) Justice Party is considered as the start of Dravidian Movement
நீதிக்கட்சி திராவிட இயக்கத்திற்கு ஒரு முன்னோடியாக கருதப்படுகிறது

(A) (i) only
(i) மட்டும்

(B) (i) and (iii) only
(i) மற்றும் (iii) மட்டும்

(C) (i) and (ii) only
(i) மற்றும் (ii) மட்டும்

(D) (i), (ii) and (iii) only
(i), (ii) மற்றும் (iii) சரி

(E) Answer not known
விடை தெரியவில்லை

162. Which Tamil writer is adulated as : "Kaadu Kamazhum, Karpoora Sorko Karpanai Ootraam Kadhayin Puthaiyal?
"காடு கமழும் கற்பூரச் சொற்கோ
கற்பனை ஊற்றாம் கதையின் புதையல்" எனப் புகழப்படுபவர் யார்?

(A) Bharathiyar
பாரதியார்

(B) Bharathidasan
பாரதிதாசன்

(C) Suradha
சுரதா

(D) Vanithasan
வாணிதாசன்

(E) Answer not known
விடை தெரியவில்லை

Adda247 GET IT ON Google Play

163. Which was the first collection of modern poetry released in Tamil?
தமிழில் வெளிவந்த முதல் புதுக்கவிதைத் தொகுப்பு எது?

(A) Kakitha Pookkal
காகிதப் பூக்கள்

(B) Puthukkuralgal
புதுக்குரல்கள்

(C) Kaatrile Mithantha Kavithai
காற்றிலே மிதந்த கவிதை

(D) Merkuri Pookkal
மெர்க்குரிப் பூக்கள்

(E) Answer not known
விடை தெரியவில்லை

164. Who wrote; "Evvazhi Nallavar Aadavar
Avvazhi Nallai; Vaazhiya Nilanae!"?
"எவ்வழி நல்லவர் ஆடவர்,
அவ்வழி நல்லை; வாழிய நிலனே"
என்று பாடிய புலவர் யார்?

(A) Baranar
பரணர்

(B) Kabilar
கபிலர்

(C) Avvaiyar
ஔவையார்

(D) Velliveedhiyaar
வெள்ளிவீதியார்

(E) Answer not known
விடை தெரியவில்லை

Adda247 GET IT ON Google Play

165. Among the Kadaiyelu Vallal who offered Neelamani and Nagam thantha Kalingam to the Sivan?
கடையேழு வள்ளல்களில் நீலமணியையும், நாகம் தந்த கலிங்கத்தையும் சிவனுக்கு அளித்தவர் யார்?

(A) Kaari
காரி

(B) Oori
ஓரி

(C) Aai Andiran
ஆய் அண்டிரன்

(D) Nalli
நல்லி

(E) Answer not known
விடை தெரியவில்லை

166. Which of the following is NOT a priority for Social Welfare Schemes of the Government?
பின்வருவனவற்றுள் எது அரசின் சமூக நலத் திட்டங்களின் முன்னுரிமையில் இல்லாதது?

(A) Protection of Women
பெண்கள் பாதுகாப்பு

(B) Protection of the Aged
வயது வந்தோர் பாதுகாப்பு

(C) Protection of Children
குழந்தைகள் பாதுகாப்பு

(D) Protection of Environment
சுற்றுச்சூழல் பாதுகாப்பு

(E) Answer not known
விடை தெரியவில்லை

167. When was the Madras state renamed as Tamil Nadu and who was appointed as the Chief Minister of Tamil Nadu?
மெட்ராஸ் மாநிலம் எப்போது தமிழ்நாடு என்று பெயர் மாற்றப்பட்டது மற்றும் அந்த முதலமைச்சர் யார்?

(A) 1965 Subbarayalu Reddiyar
1965 சுப்பராயலு ரெட்டியார்

(B) 1967 Kamaraj
1967 காமராஜர்

(C) 1969 Annadurai
1969 அண்ணாதுரை

(D) 1972 Annadurai
1972 அண்ணாதுரை

(E) Answer not known
விடை தெரியவில்லை

Adda247 GET IT ON Google Play

168. According to Census 2011, ———— district of Tamil Nadu has the lowest child sex ratio.

2011-ஆம் ஆண்டின் மக்கள்தொகைக் கணக்கெடுப்பின்படி, தமிழ்நாட்டின் எந்த மாவட்டம் மிகக் குறைவான குழந்தைப் பாலின விகிதத்தைக் கொண்டுள்ளது?

(A) Ariyalur
அரியலூர்

(B) Cuddalore
கடலூர்

(C) Madurai
மதுரை

(D) Theni
தேனி

(E) Answer not known
விடை தெரியவில்லை

169. Which Indian city is called as "Detroit of Asia"?

எந்த இந்திய நகரம் "ஆசியாவின் டெட்ராய்டு" என அழைக்கப்படுகிறது?

(A) Delhi
டெல்லி

(B) Mumbai
மும்பை

(C) Bangalore
பெங்களூர்

(D) Chennai
சென்னை

(E) Answer not known
விடை தெரியவில்லை

170. Which is not the non-commercial energy resource of villages and towns?

கிராமங்கள் மற்றும் நகரங்களின் வணிகம் சாராத ஆற்றல் வளம் ———— இல்லை.

(A) Fuel Wood
மர எரிபொருளில்

(B) Agricultural Wastes
விவசாய கழிவுகளில்

(C) Hydro Energy
நீர் ஆற்றலில்

(D) Animal Dung
விலங்கு சாணத்தில்

(E) Answer not known
விடை தெரியவில்லை

Adda247 GET IT ON Google Play

171. Which state has the highest percentage of Urban Population in India as per 2011 census?

2011 மக்கட் தொகைக் கணக்கெடுப்பின் படி இந்தியாவில் அதிக சதவிகித நகர்புற மக்கள் தொகையைக் கொண்ட மாநிலம் எது?

(A) Kerala
கேரளா

(B) Tamilnadu
தமிழ்நாடு

(C) Gujarat
குஜராத்

(D) Maharashtra
மகாராஷ்ட்ரா

(E) Answer not known
விடை தெரியவில்லை

172. Kaya Kalp award is related to which field?

காய கல்ப் விருது எந்தத் துறையுடன் தொடர்புடையது?

(A) Education
கல்வி

(B) Public health care
பொது சுகாதாரம்

(C) Sports
விளையாட்டு

(D) Yoga
யோகா

(E) Answer not known
விடை தெரியவில்லை

Adda247 GET IT ON Google Play

173. The concept of ———————— concentrates on deprivation in longlively knowledge and a decent living standard of human life.

———————— என்ற கருத்து நீண்ட வாழும் காலம், அறிவு மற்றும் மனித வாழ்க்கையின் கௌரவமான வாழ்க்கைத் தரம் ஆகியவற்றில் உள்ள இழப்பில் கவனம் செலுத்துகிறது.

(A) Gender Inequality Index (GII)
பாலின சமத்துவமின்மை குறியீடு

(B) Human Poverty Index (HPI)
மனித வறுமை குறியீடு

(C) Gender Development Index
பாலின வளர்ச்சி குறியீடு

(D) Human Resource Index
மனித வள குறியீடு

(E) Answer not known
விடை தெரியவில்லை

Adda247

Adda247 GET IT ON Google Play

174. Assertion (A) : Tamilnadu is entirely dependent on rain for recharging its water resources.

கூற்று (A) : தமிழ்நாட்டில் நீர் நிலைகள் நிரம்ப முழுமையாக மழையை சார்ந்துள்ளது.

Reason (R) : The failure of monsoon lead to acute water scarcity and Severe Drought in Tamilnadu.

காரணம் (R) : தமிழ்நாட்டில் பருவ கால மழை பெய்யாமையால் தண்ணீர் பஞ்சம் மற்றும் கடுமையான வறட்சி நிலவுகின்றது.

(A) (A) is True, (R) is False
(A).சரி ஆனால் (R) தவறு

(B) Both (A) and (R) are True and R is the correct explanation of (A)
(A) மற்றும் (R) இரண்டும் சரி மற்றும் (R) என்பது (A)–க்கு சரியான விளக்கம்

(C) (A) is False, (R) is True
(A) தவறு ஆனால் (R) சரி

(D) Both (A) and (R) are True but (R) is not the correct explanation of (A)
(A) மற்றும் (R) இரண்டும் சரி ஆனால் (R) என்பது (A)–ற்க்கு சரியான விளக்கம் அல்ல.

(E) Answer not known
விடை தெரியவில்லை

Adda247 GET IT ON Google Play

175. In Tamilnadu, The Digital Accelerator Scheme is aimed ————————

தமிழ்நாட்டில், எண்ணிலக்க முடுக்கி திட்டத்தின் நோக்கம்

(A) To start Educational Institutions
புதிய கல்வி நிறுவனங்களை தொடங்குவது

(B) To start New Industries
புதிய தொழில்சாலைகளை தொடங்குவது

(C) To open number of Banks
அதிக வங்கி கிளையை திறப்பது

(D) To eradicate crimes
குற்றங்களை போக்குதல்

(E) Answer not known
விடை தெரியவில்லை

176. 35 cycles were produced in five days by a company then the number of cycles that can be produced in 21 days is ————————

ஒரு மிதிவண்டி உற்பத்தி செய்யும் நிறுவனம் 35 மிதிவண்டிகளை ஐந்து நாட்களில் உற்பத்தி செய்கிறது, எனில் அந்நிறுவனம் 21 நாட்களில் உற்பத்தி செய்யும் மிதிவண்டிகளின் எண்ணிக்கை

(A) 170

(B) 150

(C) 147

(D) 100

(E) Answer not known
விடை தெரியவில்லை

Adda247 GET IT ON Google Play

177. At what rate of Simple Interest will Rs 350 amount to Rs 455 in 6 years?

₹350 என்ற அசலானது 6 ஆண்டுகளில் கூடுதல் ₹455 ஆக கிடைக்கப்பெற்றால் அதன் வட்டிவீதம் காண்க.

(A) 15%
(B) 25%
(C) 10%
(D) 5%
(E) Answer not known
விடை தெரியவில்லை

178. Find the wrong number in the series: 3,8,15,24,34,48,63

3,8,15,24,34,48,63 என்ற தொடரில் தவறான எண்ணைக் காண்.

(A) 15
(B) 24
(C) 34
(D) 48
(E) Answer not known
விடை தெரியவில்லை

179. Find the next number in the given sequence.

1,1,2,3,5,8,13,21,34,—

1,1,2,3,5,8,13,21,34,— என்ற தொடரில் அடுத்த எண்ணைக் காண்க?

(A) 50
(B) 55
(C) 60
(D) 65
(E) Answer not known
விடை தெரியவில்லை

Adda247 GET IT ON Google Play

180. If $1+2+3+....+n=k$ then $1^3+2^3+3^3+....+n^3$ is equal to

$1+2+3+....+n=k$ எனில் $1^3+2^3+3^3+....+n^3$ என்பது

(A) k^2

(B) k^3

(C) $\frac{k(k+1)}{2}$

(D) $(k+1)^3$

(E) Answer not known
விடை தெரியவில்லை

181. In the following sequence of instructions 1 stands for run, 2 stands for stop, 3 stands for go, 4 stands for sit and 5 stands for wait. If the sequence were continued, which instruction will come next?

4 4 5 4 5 3 4 5 3 1 4 5 3 1 2 4 5 4 5 3 4 5 3

பின்வரும் தொடர்வரிசை குறிப்பின்படி 1 என்பது ஓடு, 2 என்பது நில், 3 என்பது போ, 4 என்பது உட்காரு, 5 என்பது பொறு. தொடர்வரிசை தொடரும் எனில் குறிப்பின் படி எது வரும்?

(A) Wait
பொறு

(B) Sit
உட்காரு

(C) Run
ஓடு

(D) Stop
நில்

(E) Answer not known
விடை தெரியவில்லை

Adda247 GET IT ON Google Play

182. If MACHINE is coded as 19 – 7 – 9 – 14 – 15 – 20 – 11 how will you code DANGER = ——————?

MACHINE என்பது 19 – 7 – 9 – 14 – 15 – 20 – 11 எனக் குறிக்கப்பட்டால் DANGER என்பது எவ்வாறு குறிக்கப்படும்?

(A) 11 – 7 – 20 – 16 – 11 – 24
(B) 13 – 7 – 20 – 9 – 11 – 25
(C) 10 – 7 – 20 – 13 – 11 – 24
(D) 11 – 7 – 20 – 10 – 11 – 25
(E) Answer not known
விடை தெரியவில்லை

183. The product of Kumaran's age (in years) two years ago and his age four years from now is one more than twice his present age. What is his present age?

குமரனின் தற்போதைய வயதின் இருமடங்கோடு ஒன்றைக் கூட்டினால் கிடைப்பது, குமரனின் இரண்டாண்டுகளுக்கு முந்தைய வயதையும் அவரின் 4 ஆண்டுகளுக்கும் பிந்தைய வயதையும் பெருக்கக் கிடைப்பதற்குச் சமம் எனில், அவரின் தற்போதைய வயதைக் காண்க.

(A) 6
(B) 5
(C) 4
(D) 3
(E) Answer not known
விடை தெரியவில்லை

184. Siva Kumar is 7 times as old as his daughter Preethi. After 5 years he will be 4 times as old as his daughter. What are their present ages?

சிவகுமாரின் வயது அவரது மகள் பிரீத்தியின் வயதைப் போல 7 மடங்கு ஆகும். 5 ஆண்டுகளுக்குப் பின்னர் அவர் வயது மகளின் வயதைப் போல 4 மடங்கு இருக்கும். அவர்களின் தற்போதைய வயது என்ன?

(A) 5, 35
(B) 6, 36
(C) 7, 42
(D) 4, 32
(E) Answer not known
விடை தெரியவில்லை

Adda247 GET IT ON Google Play

185. 8 farmers can plough a field in 18 days. Find the number of days required for 12 farmers to plough the same field.

8 விவசாயிகள் 18 நாள்களில் நிலத்தை உழுது முடிக்கின்றனர் எனில், அதே நிலத்தை 12 விவசாயிகள் எத்தனை நாள்களில் உழுது முடிப்பர்.

(A) 22 days
22 நாட்கள்

(B) 12 days
12 நாட்கள்

(C) 10 days
10 நாட்கள்

(D) 15 days
15 நாட்கள்

(E) Answer not known
விடை தெரியவில்லை

186. 2 men and 3 boys can do a piece of work in 10 days while 3 men and 2 boys can do the same work in 8 days. In how many days can 2 men and 1 boy do the work?

2 ஆண்கள் மற்றும் 3 சிறுவர்கள் சேர்ந்து ஒரு வேலையை 10 நாட்களில் செய்து முடிப்பர். அதே வேலையை 3 ஆண்கள் மற்றும் 2 சிறுவர்கள் சேர்ந்து 8 நாட்களில் செய்து முடிப்பர் எனில் 2 ஆண்கள் மற்றும் 1 சிறுவர் சேர்ந்து அவ்வேலையை எத்தனை நாட்களில் முடிக்க முடியும்?

(A) $12\frac{1}{2}$ days
$12\frac{1}{2}$ நாட்கள்

(B) 12 days
12 நாட்கள்

(C) $13\frac{1}{2}$ days
$13\frac{1}{2}$ நாட்கள்

(D) 13 days
13 நாட்கள்

(E) Answer not known
விடை தெரியவில்லை

Adda247 GET IT ON Google Play

187. The dimensions of a hall is $10m \times 9m \times 8m$. Find the cost of white washing the walls and ceiling at the rate of Rs. 8.50 per m^2.

ஒரு கூடத்தின் அளவு 10 மீ × 9 மீ × 8 மீ என்றவாறு உள்ளது. அக்கூடத்தின் சுவர்கள் மற்றும் மேற்கூரைக்கு வெள்ளையடிக்க ஒரு சதுர மீட்டருக்கு ரூ. 8.50 வீதம் ஆகும் மொத்தச் செலவைக் காண்க.

(A) Rs. 2,250
ரூ. 2,250

(B) Rs. 3,320
ரூ. 3,320

(C) Rs. 3,349
ரூ. 3,349

(D) Rs. 4,449
ரூ. 4,449

(E) Answer not known
விடை தெரியவில்லை

188. If the total surface area of a cube is 726 cm^2 then find its volume.

ஒரு கனச்சதுரத்தின் மொத்தப்பரப்பு 726 செமீ^{2} எனில் அதன் கனஅளவு

(A) 627 cm^3
627 செமீ^{3}

(B) 276 cm^3
276 செமீ^{3}

(C) 1331 cm^3
1331 செமீ^{3}

(D) 3311 cm^3
3311 செமீ^{3}

(E) Answer not known
விடை தெரியவில்லை

189. The compound interest as Rs. 3,000 for 3 years at 10% per annum. Compounded annually is

ரூ. 3,000 க்கு 10% ஆண்டு வட்டி வீதத்தில் 3 ஆண்டுகளுக்கு, ஆண்டுக்கொரு முறை வட்டி கணக்கிடப்பட்டால் கிடைக்கும் கூட்டு வட்டி

(A) Rs. 900
ரூ. 900

(B) Rs. 933
ரூ. 933

(C) Rs. 963
ரூ. 963

(D) Rs. 993
ரூ. 993

(E) Answer not known
விடை தெரியவில்லை

Adda247 GET IT ON Google Play

190. The difference between simple interest and compound interest on Rs. 1,200 for one year at 10% per annum, reckoned half yearly is

அரையாண்டிற்கு ஒரு முறை வட்டி கணக்கிடப்பட்டால் ரூ.1,200 க்கு, ஆண்டு ஒன்றுக்கு 10% வட்டி வீதம் ஓராண்டுக்கு, தனிவட்டிக்கும் கூட்டுவட்டிக்கும் உள்ள வித்தியாசம்

(A) Rs. 2.50
ரூ. 2.50

(B) Rs. 3.00
ரூ. 3.00

(C) Rs. 3.75
ரூ. 3.75

(D) Rs. 4.00
ரூ. 4.00

(E) Answer not known
விடை தெரியவில்லை

191. Which among the following rate of interest yields an interest of ₹ 200 for the principal of ₹ 2,000 for one year?

பின்வரும் வட்டி வீதத்தில் எது ₹ 2,000 அசலுக்கு ஓராண்டுக்கு ₹ 200 ஐ தனி வட்டியாகக் கொடுக்கக் கூடியதாக இருக்கும்?

(A) 10%

(B) 20%

(C) 5%

(D) 15%

(E) Answer not known
விடை தெரியவில்லை

192. In Simple Interest, a sum of money amounts to ₹ 6,200 in 2 years and ₹ 6,800 in 3 years. Find the principal and rate of interest.

ஒரு தொகை ஒரு குறிப்பிட்ட தனிவட்டி வீதத்தில் 2 ஆண்டுகளில் ₹ 6,200 எனவும் 3 ஆண்டுகளில் ₹ 6,800 எனவும் உயர்கிறது எனில் அந்த தொகையையும், வட்டி வீதத்தையும் காண்க.

(A) ₹ 4,000, $i = 15\%$

(B) ₹ 5,000, $i = 12\%$

(C) ₹ 6,000, $i = 10\%$

(D) ₹ 3,000, $i = 20\%$

(E) Answer not known
விடை தெரியவில்லை

Adda247 GET IT ON Google Play

193. The reciprocal ratio of 9 : 121 is

9 : 121 ன் தலைகீழியின் விகிதம்

(A) 3 : 11
(B) 6 : 22
(C) 11 : 3
(D) 121 : 9
(E) Answer not known
விடை தெரியவில்லை

194. The ratio of the volumes of a cylinder a cone and a sphere if each has the same diameter and same height is

விட்டம் மற்றும் உயரம் ஒரே மாதிரியான உருளை கூம்பு மற்றும் கோளத்தின் கனஅளவுகளின் விகிதம்

(A) 1 : 2 : 3
(B) 2 : 1 : 3
(C) 1 : 3 : 2
(D) 3 : 1 : 2
(E) Answer not known
விடை தெரியவில்லை

195. The product of two numbers is 432 and their LCM and HCF are 72 and 6 respectively. If one of the numbers is 24 then the other number is

இரு எண்களின் பெருக்கற்பலன் 432 மற்றும் அவைகளின் மீ.சி.ம. மற்றும் மீ.பொ.வ. முறையே 72 மற்றும் 6 ஆகும். அவ்வெண்களில் ஒரு எண் 24 எனில் மற்றொரு எண்

(A) 16
(B) 18
(C) 22
(D) 36
(E) Answer not known
விடை தெரியவில்லை

Adda247 GET IT ON Google Play

196. The LCM of two numbers is 6 times their HCF. If the HCF is 12, and one of the numbers is 36. Then the other number is

இரு எண்களின் மீ.பொ.ம ஆனது, அந்த இரண்டு எண்களின் மீ.பொ.வ. வின் 6 மடங்காகும். மீ.பொ.வ. 12 மற்றும் ஒரு எண் 36 எனில் மற்றொரு எண்.

(A) 72
(B) 36
(C) 24
(D) 12
(E) Answer not known
விடை தெரியவில்லை

197. The greatest number that will divide 62, 78 and 109 leaving remainders 2, 3 and 4 respectively. Find the HCF

62, 78, 109 ஐ வகுத்து முறையே 2, 3 மற்றும் 4 மீதிகளாகக் கொடுக்கும் மீப்பெரு பொதுக் காரணி காண்க.

(A) 15
(B) 16
(C) 12
(D) 13
(E) Answer not known
விடை தெரியவில்லை

198. Find the ratio of the HCF and LCM of the numbers 18 and 30

18 மற்றும் 30 ஆகிய எண்களின் மீ.பெ.க. மற்றும் மீ.சி.ம வின் விகிதம் காண்க.

(A) 1 : 18
(B) 1 : 30
(C) 18 : 30
(D) 1 : 15
(E) Answer not known
விடை தெரியவில்லை

Adda247 GET IT ON Google Play

199. What percent of 850 metres is 225 metres?

850 மீட்டரில் 225 மீட்டர் என்பது எத்தனை சதவீதம்?

(A) 26.49%
(B) 26.48%
(C) 26.47%
(D) 26.46%
(E) Answer not known
விடை தெரியவில்லை

200. Among the residents of a street, 65% speak Tamil, 52% speak Hindi, 40% speak Malayalam, 30% speak both Tamil and Malayalam, 32% speak both Tamil and Hindi, 25% speak both Hindi and Malayalam. If 10% speak languages other than these three languages, then what is the percentage of residents who speak all three languages?

ஒரு தெருவில் வசிப்பவர்களில் 65% பேர் தமிழும், 52% பேர் இந்தியும், 40% பேர் மலையாளமும் பேசுகிறார்கள். 32% பேர் தமிழும் இந்தியும், 30% பேர் தமிழும் மலையாளமும், 25% பேர் இந்தியும், மலையாளமும், 10% இம்மூன்று மொழிகளைத்தவிர மற்ற மொழிகளையும் பேசுகிறார்கள் எனில் மூன்று மொழிகளையும் பேசத் தெரிந்தவர்கள் எத்தனை சதவீதம்?

(A) 10%
(B) 80%
(C) 90%
(D) 20%
(E) Answer not known
விடை தெரியவில்லை