



Haryana CET

Previous Year Paper 5 Nov 2022 Shift 1

Adda 247

Test Prime

ALL EXAMS, ONE SUBSCRIPTION



70,000+ Mock Tests



600+ Exam Covered



Personalised Report Card



Previous Year Papers



Unlimited Re-Attempt



500% Refund



ATTEMPT FREE MOCK NOW





- निम्नलिखित जलमार्गों में से किस जलमार्ग को सरकार द्वारा 1. राष्ट्रीय जलमार्ग संख्या 2 के रूप में घोषित किया गया है ?
 - (1) इलाहाबाद और हल्दिया के मध्य गंगा नदी (1620 कि.मी.)
 - (2) सदिया और धुबरी के मध्य ब्रह्मपुत्र नदी (891 कि.मी.)
 - (3) केरल में पश्चिम-तटीय नहर (कोट्टापुरम कोल्लम, उद्योगमंडल व चंपक्कारा नहरें – 205 कि.मी.)
 - (4) काकीनाडा पुदुच्चेरी नहर स्ट्रेच के साथ-साथ गोदावरी और कृष्णा नदियों के निर्दिष्ट भाग (1078 कि.मी.)
 - (5) उत्तर नहीं देना चाहते
- किसी सरकारी क्षेत्र के उपक्रम (पी.एस.ई.) की इक्विटी के एक भाग को सार्वजनिक रूप से बेचना क्या कहलाता है ?
 - (1) राष्ट्रीयकरण
 - (2) विनिवेश
 - (3) परिसीमन
 - (4) समुदायीकरण
 - (5) उत्तर नहीं देना चाहते
- बाज़ार संतुलन रेखाचित्र में, यदि माँग वक्र बाईं ओर को शिफ्ट करता है तथा साथ ही पूर्ति वक्र दाईं ओर को शिफ्ट करता है, तो संतुलन की कीमत पर क्या प्रभाव दिखेगा ?
 - (1) घटेगा
 - (2) बढ़ेगा
 - (3) अपरिवर्तित रहेगा
 - (4) अनिश्चित रहेगा
 - (5) उत्तर नहीं देना चाहते

भारत का पहला राष्ट्रवादी कला विद्यालय वर्ष 1919 में किस विश्वविद्यालय में स्थापित किया गया था ?

- (1) अलीगढ़ मुस्लिम विश्वविद्यालय
- (2)) विश्व-भारती विश्वविद्यालय
- (3) 'बनारस हिन्दू विश्वविद्यालय
- (4) इलाहाबाद विश्वविद्यालय
- (5) उत्तर नहीं देना चाहते

RAMAIA1/Page 2

- Which of the following waterways has been declared by the Government as the National Waterways N.W. No. 2?
- The Ganga river between Allahabad and Haldia (1620 km)
- (2) The Brahmaputra river between Sadiya and Dhubri (891 km)
- (3) The West-Coast canal in Kerala.
 (Kottapuram Kollam, Udyogamandal and Champakkara Canals – 205 km)
- (4) Specified Stretches of Godavari and Krishna rivers along with Kakinada – Puducherry Stretch of Canals (1078 km)
- (5) Not attempted

Selling off a part of the equity of a Public Sector Enterprise (PSE) to the public is called ______

- (1) Nationalization
- (2) Disinvestment
- (3) Delimitation

2.

3.

4.

- (4) Communisation
- (5) Not attempted

In a Market Equilibrium figure, if the Demand curve shifts leftward and the Supply curve shifts rightward simultaneously, what is the impact on Equilibrium price ?

- (1) Decreases
- (2) Increases
- (3) Remains constant
- (4) Remains undecided
- (5) Not attempted

India's first nationalist art school was established in which University in 1919 ?

- (1) Aligarh Muslim University
- (2) Visva-Bharati University
- (3) Banaras Hindu University
- (4) Allahabad University
- (5) Not attempted





 a b c c c c c c c c c c	10			· · ·
 (b) नहरोगी पक्ष के प्रसंत्र में एक द्रिटिस दीनिक उकती क्षेत्र सकेगा। (c) सहरोगी पक्ष किसी अन्य सायक के साथ कोई संघि नहरं कर सकेगा। (d) द्रिटिया सहसीगी पक्ष की केवल आंतरिक चुनीतियों से रखा करेंगे। (d) द्रिटिया सहसीगी पक्ष की केवल आंतरिक चुनीतियों से रखा करेंगे। (d) द्रिटिया सहसीगी पक्ष की केवल आंतरिक चुनीतियों से रखा करेंगे। (e) सहसीय प्रकृट से सही विकल्प का चयन कीजिए: (f) केवल (b) (g) (a) और (b) (g) (a) और (c) (g) (a) (a) (a) (a) (g) (a) (a) (g) (a) (a) (g) (a) (a) (a) (g) (a) (a)<td>5.</td><td>व्यवस्था, 'सहायक साथ', का मुख्य विशेषता(एँ) निम्नलिखित में से कौन-सी थी/थीं ?</td><td>5.</td><td>'Subsidiary Alliance', a system devised by the British in colonial India?</td>	5.	व्यवस्था, 'सहायक साथ', का मुख्य विशेषता(एँ) निम्नलिखित में से कौन-सी थी/थीं ?	5.	'Subsidiary Alliance', a system devised by the British in colonial India?
data t&r(a) $dra tar t(a) dra tar t(a) dra tar t(b) dra tar t(c) dra tar t$		(a) सहयोगी पक्ष के भ-क्षेत्र में एक विकिल के		
 (c) संहयोगी पक्ष किसी अन्य शासक के साथ कोई सांय नहीं कर सकेगा । (d) क्रिटिंश सहयोगी पक्ष की केवल आंतरिक चुनौतियों से संस करेंगे । (d) क्रिटिंश सहयोगी पक्ष की केवल आंतरिक चुनौतियों से संस करेंगे । (d) क्रिटिंश सहयोगी पक्ष की केवल आंतरिक चुनौतियों से संस करेंगे । (e) मिंदे दिए गए कूट से सही विकल्प का चयन कीडिए : (f) केवल (b) (g) (a) (b) और (c) (g) (a) (b) और (c) (g) (a) (b) और (c) (g) कंतर नहीं देना चाहते (h) मंसुक राज्य अमेरिका (c) ऑस्ट्रेलिया (d) रमेन (e) ऑस्ट्रेलिया (f) केवल (b) (g) (a) और (c) (g) कंतर (b) (g) कंतर (c) (g) कंतर (d) (g) कंतर सही देन चाहते (g) मंतरा करो के संबंध में निम्नलिखित में (h) संविधान में संशोधन करने के संबंध में निमलिखित में (g) मिंदान संसोधन करने के संबंध में निमलिखित में (h) संविधान संसोधन करेतर के संबंध में निमलिखित में (g) मिंदान संसोधन करने के संबंध में निमलिखित में (h) संविधान संसोधन करेत के संबंध में निमलिखित में (g) मिंदान संसोधन करेत के संबंध में निमलिखित में (h) संविधान संसोधन करेत के संबंध में निमलिखित में (h) संविधान संसोधन करेत के पारि कि (- (g) मिंदान संसोधन करेत के वार्थ को निंद ! (h) संविधान संसोधन करेग का वार्त के के प्रात कि ए (g) मिंदान संसोधन करे का वार्त के के वार्य का कि ! (h) संविधान संसोधन करेग का वार्त के के वार करका हो के ! (h) संविधान संसोधन करि मा वा के जिंद ! (h) संविधान संसोधन करेग का वार्त कि ! (h) संविधान संसोध करे का वार कर हो ? (h) के के लर (c) (h) के त (c) (h) के कर (c) (h) क		(b) राहेनामा स्टेन में दूसरान में एक ब्रिग्रिंटश सानक टुकड़ा तैनात रहेगी ।	$\{ e_{i} \}_{i=1}^{N-1}$	stationed in the territory of the ally.
 (d) 「病冠祖 現裡却印 理報 衛 केवल आंतरिक चुनीतियों से रिया करों। तोवे दिए गए कुट से सही विकल्प का चयन कीज़िए : (1) केवल (b) (2) (a) और (b) (3) (a), (b) और (c) (4) (a) और (d) (5) उत्तर नहीं देना चाहते 6. निम्नलिखित में से कौन-से देश 'साथ आकर' संघ बनाने के उत्रारण है ? (a) भारत (b) संयुक्त राज्य अमेरिका (c) ऑस्ट्रेलिया (d) रफेन का चयन कीजिए : (e) ऑस (c) (f) (a) और (b) (g) (a) और (c) (g) कोत (c) (h) संचिपन मंसोपन करने के संघ में निम्लिखित में से कोन-से देश चाहते (h) मंतियान मंसोपन करने के संघ में निम्लिखित में रि के के के लोक साग में री पेय कि अवस्यक्त है। (c) संविधान संसोपन विधेयक के वाल तोक साग में री पेय कि अनुयत्त की आवस्यक्ता होती है। (h) देश का दि के आवस्यक्त होती है। (h) देश का द (c) (g) केतल (b) (g) केतल (c) (g) केतल (c) (g) केत (c) (g) केत (c) (g) केत (c) (g) केत (c) (g) केतल (c) (g) केतल (c) (g) केतल (c) (g) केतल (c) (g) केत (c) (g) केतल (c) (g) केतल (c) (g) केतल (c) (g) केतल (c) (g) केत (c) (g) केतल		(c) सहयोगी पक्ष किसी अन्य शासक के साथ कोई संधि नहीं		(c) The ally could never get into agreements
flà fQt rut qz èt सt fl विकल्प का चयन कीजिए :(1) केवल (b)(1) केवल (b)(2) (a) औt (b)(2) (a) औt (b)(a) (a) (a) (b) औt (c)(3) (a) (b) औt (c)(a) (a) (a) (b) (a) (c)(4) (a) औt (d)(b) (c) (c) (c) (c) (c) (c) (c) (c) (c) (c		(d) क्रिटिश सहयोगी पक्ष की केवल आंतरिक चुनौतियों से		
(1) केवल (b) (2) (a) और (b) (2) (a) और (b) (a) (b) और (c) (3) (a), (b) और (c) (a) और (d) (6. जिम्नलिंकित में से कौन-से देश 'साथ आकर' संघ बनाने के उदाहरण' है ? (a) भारत (a) भारत (b) संयुक्त राज्य अमेरिका (c) (d) संगेन (d) संगेन (d) (c) (d) अंगेर (c) (d) (c) (d) (c) (d) अंगेर (c) (d) (c) (d) (c) (e) अत्रे संविधान में संशोधन करने के संबंध में निम्नलिंखित में (d) (c) (f) भं संवधान मं संशोधन करेने के संबंध में निम्नलिंखित में (f) (b) and (c) (g) (b) और (c) (d) (b) and (c) (e) Australia (d) एगे क्रू संदि? (f) (f) and (d) (f) (f) and (c) (g) (g) (h) और (c) (g) (h) (h) (d) (g) (h) (h) (g) (g) (h) और (c) (g) (h) (h) (g) (h) (h) (g) केवल (c) (g) (h) (h) (g) (h) (h) (g) केवल (c) (g) (h) (h) (g) (h) (h) (h) (h) (h) (h) (h) (h) (h) </td <td>17.</td> <td></td> <td>· . / ·</td> <td>Choose the correct option from the codes given</td>	17.		· . / ·	Choose the correct option from the codes given
 (2) (a) 动花 (b) (3) (a), (b) 动花 (c) (4) (a) 动花 (d) (5) उत्तर नहीं देना चाहते (6. 行मनिशिखित में से कौन-से देश 'साथ आकर' संघ बनाने के उत्तर नहीं देना चाहते (7. घारत के संविधान में संशोधन करने के संबंध में निम्नशिखित में से कौन-सार्थ कथन सही देश चाहते (8. जिस्ट्रीस्था (9. जॉस्ट्रेलिया (1) (a) जौर (b) (2) (b) और (c) (3) (a) और (c) (4) (b) और (c) (5) उत्तर नहीं देना चाहते (7. घारत के संविधान में संशोधन करने के संबंध में निम्नशिखित में से कौन-सार्थ कथन सही है/? ? (8. Which among the following countries would be an example of 'coming together' federation ? (a) मंसन (b) संयुक्त राज्य अमेरिका (c) ऑस्ट्रेलिया (d) इसेन (e) अंगर (c) (f) उत्तर नहीं देना चाहते (f) परिवायन संशोधन करोने के संबंध में निम्नशिखित में से कौन-सार्थ कथन सही है/? ? (h) संविधान संशोधन विधेयक केवल लोक समा में ही पेष किया जा सकता है। (c) संविधान संशोधन विधेयक के पारित किए जाने के बाद राष्ट्रार्व की आपा III को छोड़कर संविधान के किसी भी भाषा के संशोधन कि कैस जो परि किए जाने के बाद राष्ट्रार्व की आपा III को छोड़कर संविधान के के बाद राष्ट्रार्व की आवरयक्ता होती है। (c) संविधान संशोधन विधेयक के पारित किए जाने के बाद राष्ट्रार्व की आपा III को छोड़कर संविधान के किसी भी भाष के संशोधन कि कैस को परि किए जाने के बाद राष्ट्रार्व की आर्ग सिंग कि श्रे नि है। (b) संविधान संशोधन विधेयक के प्रार्ति किए जाने के बाद राष्ट्रार्व की आपत (c) (c) संविधान संशोधन विधेयक को पारित किए जाने के बाद राष्ट्रार्ट की आर्ग (c) (1) (a) और (c) (2) केवल (b) (3) केवल (c) (4) (a) आर (b) (5) Not attempted 	1.9	नीचे दिए गए कूट से सही विकल्प का चयन कीजिए :		
 (a) (b) और (c) (a) और (d) (b) संग्रह (तेमा चाहते (c) ऑस्ट्रेलिया (d) संग्रेन (d) संग्रेन (e) ऑस्ट्रेलिया (f) संग्रेल राज्य अमेरिका (g) ऑस (c) (g) (a) और (c) (g) (a) (a) (a) (a) (a) (a) (a) (a) (a) (a		(1) केवल (b)	•	
 (a) (a) (b) (c) (d) (a) औt (d) (e) अंगर नहीं देना चाहते 6. तमनलिखित में से कौन-से देश 'साथ आकर' संघ बनाने के उदाहरण है ? (a) भारत (b) संयुक्त राज्य अमेरिका (c) ऑस्ट्रेलिया (d) रसेन तीचे दिए गए कूट से सही विकल्प का चयन कीजिए : (f) (a) औt (c) (g) तंसद को भाग III को छोड़कर संविधन के बाल कि सभा में ही पेस किंग जा सकता हो 1 (c) संसिद को भाग III को छोड़कर संविधन के बाल रोक सभा में ही पेस किंग जा सकता हो 1 (c) संसिद को आग III को छोड़कर संविधन के बाल रोक सभा में ही पेस किंग जा सकता हो 1 (c) संसिद को अनुमति की आवश्यकत कोवलि रोक या ने के बाद राष्ट्रपति की अनुमति की आवश्यकता होती है 1 ती (a) और (c) (a) केस (c) (b) संविधान संसोधन विधेयक के वायत कीजिए : (c) संतिधान संसोधन विधेयक के वाल तोक सभा में ही पेस किया जा सकता हो 1 (c) संतिधान संसोधन विधेयक के वाल तोक सभा में ही पेस किया जा सकता हो 1 (c) संतिधान संसोधन विधेयक के वायत कीजिए : (d) (a) और (c) (e) केख (c) (f) के खता (c) (f) के का (c) (f) के का (c) (f) के का (c) (f) (a) और (b) (f) के का (c) (f) के का (c) (f) के का (c) (f) के का (c) (f) का (c) (f) के का (c) (f) का (c) (f) के का (c) (f) (a) and (c) (g) तिका (c) (g) के का (c) (g) तिका (c) (g) के ता (c) (g) तिका (c) (g) तेता (c) (g) तेता (c) (g) के ता (c) (g) तेता (c) (g) के ता (c) (g) तेता (c)<!--</td--><td></td><td>(2) (a) और (b)</td><td>1 CTA</td><td></td>		(2) (a) और (b)	1 CTA	
 (4) (a) और (d) (5) उत्तर नहीं देना चाहते (6) निम्नलिखित में से कौन-से देश 'साथ आकर' संघ बनाने के उदाहरण हैं ? (a) भारत (b) संयुक्त राज्य अंभेरिका (c) ऑस्ट्रेलिया (d) रसेंन नीचे दिए गए कूट से सही विकल्प का चयन कीजिए : (1) (a) और (c) (2) (b) और (c) (3) (a) संसद को भाग III को छोड़कर संविधान के किसी भी भाग को संशोधन करने के संबंध में निम्नलिखित में ? 7. भारत के संविधान में संशोधन करने के संबंध में निम्नलिखित में (c) संविधान संशोधन करने के संबंध में निम्नलिखित में (d) 'संत के संविधान में संशोधन करने के संबंध में निम्नलिखित में (e) संवधान संशोधन विधेयक केवल लोक सभा में ही पेश कि वा जा सकता है । (c) संविधान संशोधन विधेयक केवल लोक सभा में ही पेश कि वा जा सकता है । (c) संविधान संशोधन विधेयक के वारित किए जाने के बाद राष्ट्रपति की आवर्थकता होती है । नीचे दिए गए कूट से सही विकल्प का चयन कीजिए : (i) (a) और (c) (i) (a) और (c) (i) (a) और (b) (i) के बल (c) (j) केवल (b) (j) केवल (c) (j) केवल (c)<td></td><td>(3) (a), (b) और (c)</td><td></td><td></td>		(3) (a), (b) और (c)		
 (5) उत्तर नहीं देना चाहते (6) निर्मालिखित में से कौन-से देश 'साथ आकर' संघ बनाने के उदाहरण हैं ? (a) भारत (b) संयुक्त राज्य अमेरिका (c) ऑस्ट्रेलिया (d) रमेन नीचे दिए गए कूट से सही विकल्प का चयन कीजिए : (1) (a) और (b) (2) (b) और (c) (3) (a) और (c) (4) (b) और (d) (5) उत्तर नहीं देना चाहते 7. भारत के संविधान में संशोधन करने के संबंध में निम्नलिखित में 'स कीन-सा/से कथन सही हैर्ह ? (a) संसद को भाग III को छोड़कर संविधान के किसी भी भाग को संशोधन करने की शक है । (b) संविधान संशोधन विधेयक केवल लोक समा में ही पैय किया जा सकता है । (c) संविधान संशोधन विधेयक केवल लोक समा में ही पैय किया जा सकता है 1 (c) संविधान संशोधन विधेयक केवल लोक समा में ही पैय किया जा सकता है 1 (c) संविधान संशोधन विधेयक का पारित किए जाने के बाद राष्ट्रपति की आन्य्रांत की आवश्यकता होती है । नीचे दिए गए कूट से सही विकल्प का चयन कीजिए : (d) केवल (c) (e) केवल (b) (f) केवल (c) (g) उत्तर नहीं देना चाहते 	Start -			
6. निम्नलिखित में से कौन-से देश 'साथ आकर' संघ बनाने के उदाहरण हैं ? 6. Which among the following countries would be an example of coming together' federation ? (a) भारत (b) संयुक्त राज्य अमेरिका (c) आंस्ट्रेलिया (a) ILSA. (d) रसेन (d) एसेन (e) आंस्ट्रेलिया (d) Spain (e) आंस (p) (f) (f) (f) (f) (f) (f) (f) (f) (f) (f) अगैर (c) (f) (f) (f) (f) (f) (f) (f) (f) (f) आगैर (c) (f) (f) (f) (f) (f) (f) (f) (f) (f) (f) (f) (f) (f) (f) (f) (f) (f) (f) (f) (f) (f) (f) (f) (f) (f) (f) (f) (f) (f) (f) (f) (f) (f) (f) (f) (f) (f) (f) (f) (f) (f) (f) (f) (f) (f) (f) (f) (f) (f) (f) (f) (f) (f) (f) (f) (f) (f) (f) (f) (f) (f) (f) (f) (f) (f) (f)			ų, i.	(5) Not attempted
(a) भारत (b) संयुक्त राज्य अमेरिका (c) (b) संयुक्त राज्य अमेरिका (c) (c) ऑस्ट्रेलिया (d) स्पेन 1 (a) और (b) (c) (c) (d) (c) (c) (c) (e) (c) (c) (f) (c) (c) (a) संसद को भाग (c) (a) संसद को भाग (c) (c) संविधान संशोधन विधेयक केवल लोक समा में ही पेश (f) संविधान संशोधन विधेयक केवल लोक समा में ही पेश (f) संविधान संशोधन विधेयक के पारित किए जाने के बाद (f) (f) (f) (f) (f) (g) केवल (c) (f) (f) (f) (f) (f) (f) (f) (f) (f) (f	6.	निम्नलिखित में से कौन-से देश 'साथ आकर' संघ बनाने के	6.	Which among the following countries would be an example of 'coming together' federation ?
(a) भारत (b) संयुक्त राज्य अमेरिका (c) (b) संयुक्त राज्य अमेरिका (c) (c) ऑस्ट्रेलिया (d) स्पेन 1 (a) और (b) (c) (1) (a) और (b) (c) (2) (b) और (c) (a) और (c) (3) (a) और (c) (a) और (c) (4) (b) और (d) (c) (5) उत्तर नहीं देना चाहते 7. 7. भारत के संविधान में संशोधन करने के संबंध में निम्नलिखित में सं कोन-सा/से कथन सही है/हैं ? (a) सं सद को भाग III को छोड़कर संविधान के किरी भी भाग को संशोधित करने की शक्ति है । (b) संविधान सं सोधन विधेयक के वारति है । (b) संविधान सं सोधन विधेयक के पारित किए जाने के बाद (c) संविधान सं सोधन विधेयक के पारित किए जाने के बाद (a) और (c) (b) संविधान सं सोधन विधेयक के पारित किए जाने के बाद (c) संविधान सं साधन विधेयक के पारित किए जाने के बाद (b) संविधान सं सोधन विधेयक को पारित किए जाने के बाद (c) संविधान सं साधन विधेयक को पारित किए जाने के बाद (1) (a) और (c) (2) के बत्त (c) (3) के बत्त (c) (4) (a) और (b) (5) उत्तर नहीं देना चाहते	<u>]</u> . : :	उदाहरण है ?	1	(a) India
(b) संयुक्त राज्य अमेरिका (c) ऑस्ट्रेलिया (d) स्पेन (d) स्पेन नीचे दिए गए कूट से सही विकल्प का चयन कीजिए : (1) (a) और (b) (2) (b) और (c) (3) (a) और (c) (3) (a) और (c) (3) (a) और (c) (4) (b) और (d) (5) उत्तर नहीं देना चाहते (5) उत्तर नहीं देना चाहते (6) संविधान में संशोधन करने के संबंध में निम्नलिखित में 7. भारत के संविधान में संशोधन करने के संबंध में निम्नलिखित में (a) संसद को भाग III को छोड़कर संविधान के किसी भी भाग को संशोधित करने की शति है । (b) संविधान संशोधन विधेयक केवल लोक सभा में ही पेश किन्या ता सकता है । (c) संविधान संशोधन विधेयक केवल लोक सभा में ही पेश किन्या ता सकता है । (b) संविधान संशोधन विधेयक केवल लोक सभा में ही पेश किन्या ता सकता है । (c) संविधान संशोधन विधेयक केवल लोक सभा में ही पेश किन्या ता सकता है । (d) (a) और (c) (1) (a) और (c) (1) (a) और (c) (2) केवल (b) (3) केवल (c) (4) (a) और (b) (5) Not attempted	1. N. T.		À.	
(c) ऑस्ट्रेलिया (d) इраіn (d) स्पेंग नीचे दिए गए कूट से सही विकल्प का चयन कीजिए : (1) (a) और (b) (2) (b) और (c) (3) (a) और (c) (3) (a) और (c) (3) (a) और (c) (4) (b) और (d) (5) उत्तर नहीं देना चाहते (5) उत्तर नहीं देना चाहते 7. गारत के संविधान में संशोधन करने के संबंध में निम्नलिखित में से कीन-सा/से कथा नहीं है? (a) संसद को भाग III को छोड़कर संविधान के किसी भी भाग को संशोधित करने की शक्ति है। (b) संविधान संशोधन विधेयक को पारित हिं। (b) संविधान संशोधन विधेयक के वाती है। (c) संविधान संशोधन विधेयक को पारित किए जाने के बाद राष्ट्रपति की अनुमति की आवरयकता होती है। (c) The Constitutional Amendment Bill can only be introduced in the Lok Sabha. (c) संविधान संशोधन विधेयक को पारित किए जाने के बाद राष्ट्रपति की अनुमति की आवरयकता होती है। (d) Spain नीचे दिए गए कूट से सही विकल्प का चयन कीजिए : (1) (a) और (c) (1) (a) और (b) (3) के वल (c) (3) के कल (c) (3) Only (c) (4) (a) और (b) (5) Not attempted	•**	(b) संयुक्त राज्य अमेरिका		
 (d) स्पेन तोचे दिए गए कूट से सही विकल्प का चयन कीजिए : (1) (a) और (b) (2) (b) और (c) (3) (a) और (c) (4) (b) और (d) (5) उत्तर नहीं देना चाहते 7. भारत के संविधान में संशोधन करने के संबंध में निम्नलिखित में से कीन-सा/से कथन सही है/हें ? (a) संसद को भाग III को छोड़कर संविधान के किसी भी भाग को संशोधित करने की शक्ति है । (b) संविधान संशोधन विधेयक केवल लोक सभा में ही पेश किया जा सकता है । (c) संविधान संशोधन विधेयक को पारित किए जाने के बाद राष्ट्रपति की अनुमति की आवश्यकता होती है । नीचे दिए गए कूट से सही विकल्प का चयन कीजिए : (1) (a) और (c) (2) (b) and (c) (3) (a) and (c) (4) (b) and (d) (5) Not attempted 		(c) ऑस्ट्रेलिया	12	그는 아이는 것은 것은 것을 못했다. 그는 것은 것은 것은 것을 가지 않는 것이 없는 것이 없는 것이 없는 것이 없는 것이 없다.
नीचे दिए गए कूट से सही विकल्प का चयन कीजिए : (1) (a) और (b) (1) (a) और (c) (2) (b) और (c) (2) (b) और (c) (3) (a) और (c) (3) (a) और (c) (3) (a) और (c) (4) (b) और (d) (5) उत्तर नहीं देना चाहते 7. भारत के संविधान में संशोधन करने के संबंध में निम्नलिखित में से कौन-सा/से कथन सही है/हैं ? (a) संसद को भाग III को छोड़कर संविधान के किसी भी भाग को संशोधित करने की शक्ति है । (a) संसद को भाग III को छोड़कर संविधान के किसी भी भाग के संशोधन विधेयक केवल लोक सभा में ही पेश किया जा सकता है । (b) संविधान संशोधन विधेयक केवल लोक सभा में ही पेश किया जा सकता है । (c) संविधान संशोधन विधेयक को पारित किए जाने के बाद राष्ट्रपति की अनुमति की आवश्यकता होती है । (b) A Constitutional Amendment Bill can only be introduced in the Lok Sabha. (c) संविधान संशोधन विधेयक को पारित किए जाने के बाद राष्ट्रपति की अनुमति की आवश्यकता होती है । (b) (a) and (c) (a) और (c) (1) (a) and (c) (2) केवल (c) (3) Only (c) (4) (a) और (b) (5) Not attempted	e			
(1) (a) 动花 (b) (2) (b) 动花 (c) (3) (a) 动花 (c) (3) (a) 动花 (c) (4) (b) 动花 (d) (5) उत्तर नहीं देना चाहते (5) उत्तर नहीं देना चाहते 7. 7. भारत के संविधान में संशोधन करने के संबंध में निम्नलिखित में से कौन-सा/से कथन सही है/हैं ? 7. (a) संसद को भागा III को छोड़कर संविधान के किसी भी भाग को संशोधित करने की शक्ति है । 7. (b) संविधान संशोधन विधेयक केवल लोक सभा में ही पेश किया जा सकता है । 7. (c) संविधान ति आवर्यवकता होती है । (b) संविधान करने की आत्रि ति ए जाने के बाद राष्ट्रपति की अनुमति की आवरयकता होती है । नीचे दिए गए कूट से सही विकल्प का चयन कीजिए : (1) (a) और (c) (1) (a) और (b) (3) केवल (c) (3) केवल (c) (3) Only (c) (4) (a) और (b) (5) Not attempted			Persol	
 (1) (a) अप (b) (2) (b) औt (c) (3) (a) औt (c) (4) (b) औt (d) (5) उत्तर नहीं देना चाहते 7. भारत के संविधान में संशोधन करने के संबंध में निम्नलिखित में से कौन-सारसे कथन सही है/हैं? (a) संसद को भाग III को छोड़कर संविधान के किसी भी भाग को संशोधित करने की शक्ति है । (b) संविधान संशोधन विधेयक केवल लोक सभा में ही पेश किया जा सकता है । (c) संविधान संशोधन विधेयक को पारित किए जाने के बाद राष्ट्रपति की अवस्थकता होती है । नीचे दिए गए कूट से सही विकल्प का चयन कीजिए : (1) (a) और (c) (2) (b) and (c) (3) केवल (c). (4) (b) and (c) (5) Not attempted 7. Witch among the following statements is/are correct with regard to the amendment of the Indian Constitution? (a) म्वाविधान संशोधन विधेयक केवल लोक सभा में ही पेश किया जा सकता है । (c) संविधान संशोधन विधेयक को पारित किए जाने के बाद राष्ट्रपति की अवस्थकता होती है । नीचे दिए गए कूट से सही विकल्प का चयन कीजिए : (1) (a) और (c) (2) केवल (b) (3) केवल (c). (4) (a) और (b) (5) उत्तर नहीं देना चाहते 	14			
 (2) (b) आt (c) (3) (a) औt (c) (4) (b) औt (d) (5) उत्तर नहीं देना चाहते 7. भारत के संविधान में संशोधन करने के संबंध में निम्नलिखित में से कौन-सा/से कथन सही है/हैं ? (a) संसद को भाग III को छोड़कर संविधान के किसी भी भाग को संशोधित करने की शक्ति है । (b) संविधान संशोधन विधेयक केवल लोक सभा में ही पेश किया जा सकता है । (c) संविधान संशोधन विधेयक को वारित है । (d) संविधान संशोधन विधेयक को वारित है । (e) संविधान संशोधन विधेयक को पारित किए जाने के बाद राष्ट्रपति की अनुमति की आवश्यकता होती है । नीचे दिए गए कूट से सही विकल्प का चयन कीजिए : (1) (a) और (c) (2) केवल (b) (3) केवल (c) (4) (a) और (b) (5) Not attempted (6) उत्तर नहीं देना चाहते (7) (3) (a) and (c) (7) Which among the following statements is/are correct with regard to the amendment of the Indian Constitution except for Part III. (b) A Constitutional Amendment Bill can only be introduced in the Lok Sabha. (c) The Constitutional Amendment Bill once passed needs the assent of the President. Choose the correct option from the codes given below: (1) (a) and (c) (2) Only (b) (3) केवल (c) (4) (a) and (b) (5) Not attempted 	1			그는 것 같은 것 같
 (3) (a) silt (c) (4) (b) silt (d) (5) strat eff देना चाहते 7. भारत के संविधान में संशोधन करने के संबंध में निम्नलिखित में (a) संसद को भाग III को छोड़कर संविधान के किसी भी भाग को संशोधित करने की शक्ति है । (b) संविधान संशोधन विधेयक केवल लोक सभा में ही पेश किया जा सकता है । (c) संविधान संशोधन विधेयक केवल लोक सभा में ही पेश किया जा सकता है । (c) संविधान संशोधन विधेयक केवल लोक सभा में ही पेश किया जा सकता है । (c) संविधान संशोधन विधेयक को पारित किए जाने के बाद राष्ट्रपति की अनुमति की आवश्यकता होती है । नीचे दिए गए कूट से सही विकल्प का चयन कीजिए : (1) (a) silt (c) (2) केवल (b) (3) केवल (c) (4) (b) and (d) (5) Not attempted (4) (b) and (d) (5) Not attempted 	· · ·			
 (5) उत्तर नहीं देना चाहते. 7. भारत के संविधान में संशोधन करने के संबंध में निम्नलिखित में से कौन-सा/से कथन सही है/हें ? (a) संसद को भाग III को छोड़कर संविधान के किसी भी भाग को संशोधित करने की शक्ति है । (b) संविधान संशोधन विधेयक केवल लोक सभा में ही पेश किया जा सकता है । (c) संविधान संशोधन विधेयक को पारित किए जाने के बाद राष्ट्रपति की अनुमति की आवश्यकता होती है । नीचे दिए गए कूट से सही विकल्प का चयन कीजिए : (1) (a) और (c) (2) केवल (b) (3) केवल (c) (4) (a) और (b) (5) STRT नहीं देना चाहते 	- 1 - 1			
 (5) उत्तर नहीं देना चाहते 7. भारत के संविधान में संशोधन करने के संबंध में निम्नलिखित में से कौन-सा/से कथन सही है/हैं ? (a) संसद को भाग III को छोड़कर संविधान के किसी भी भाग को संशोधित करने की शक्ति है । (b) संविधान संशोधन विधेयक केवल लोक सभा में ही पेश किया जा सकता है । (c) संविधान संशोधन विधेयक को पारित किए जाने के बाद राष्ट्रपति की अनुमति की आवश्यकता होती है । नीचे दिए गए कूट से सही विकल्प का चयन कीजिए : (1) (a) और (c) (2) केवल (b) (3) केवल (c) (4) (a) और (b) (5) उत्तर नहीं देना चाहते 7. Which among the following statements is/are correct with regard to the amendment of the Indian Constitution ? (a) Parliament has the power to amend any part of the Constitutional Amendment Bill can only be introduced in the Lok Sabha. (c) संविधान संशोधन विधेयक को पारित किए जाने के बाद राष्ट्रपति की अनुमति की आवश्यकता होती है । (d) (a) और (c) (e) केवल (b) (f) केवल (c) (f) (a) और (b) (f) उत्तर नहीं देना चाहते 	SS N		14	
 7. भारत क सावधान म संशोधन करने क सबय न निर्मालय करने क सबय न निर्मालय करने क का प्राप्त के किसी भी भाग को संशोधित करने की शक्ति है । (a) संसद को भाग III को छोड़कर संविधान के किसी भी भाग को संशोधित करने की शक्ति है । (b) संविधान संशोधन विधेयक केवल लोक सभा में ही पेश किया जा सकता है । (c) संविधान संशोधन विधेयक को पारित किए जाने के बाद राष्ट्रपति की अनुमति की आवश्यकता होती है । नीचे दिए गए कूट से सही विकल्प का चयन कीजिए : (1) (a) और (c) (2) केवल (c). (4) (a) और (b) (5) उत्तर नहीं देना चाहते 				
Rel	7.	भारत के संविधान में संशोधन करने के संबंध में निम्नलिखित में	7.	
 (a) संसद को भाग III को छोड़कर संविधान के किसी भी भाग को संशोधित करने की शक्ति है । (b) संविधान संशोधन विधेयक केवल लोक सभा में ही पेश किया जा सकता है । (c) संविधान संशोधन विधेयक को पारित किए जाने के बाद राष्ट्रपति की अनुमति की आवश्यकता होती है । नीचे दिए गए कूट से सही विकल्प का चयन कीजिए : (1) (a) और (c) (2) केवल (b) (3) केवल (c) (4) (a) और (b) (5) उत्तर नहीं देना चाहते 	/	से कौन-सा/से कथन सही है/हैं ?		
भाग को संशोधित करने की शक्ति है ।part of the Constitution except for Part III.(b) संविधान संशोधन विधेयक केवल लोक सभा में ही पेश किया जा सकता है ।(c) संविधान संशोधन विधेयक को पारित किए जाने के बाद राष्ट्रपति की अनुमति की आवश्यकता होती है ।(b) A Constitutional Amendment Bill can only be introduced in the Lok Sabha.(c) संविधान संशोधन विधेयक को पारित किए जाने के बाद राष्ट्रपति की अनुमति की आवश्यकता होती है ।(c) The Constitutional Amendment Bill once passed needs the assent of the President.(1) (a) और (c)(1) (a) और (c)(2) केवल (b)(3) केवल (c)(3) केवल (c)(3) Only (c)(4) (a) और (b)(5) Not attempted		(a) संसद को भाग III को छोड़कर संविधान के किसी भी		
 (b) 戒语單訂开 戒款前錄子 每餘望碑泰 春春वल लोक सभा 并 苠 प款 「新和 जा सकता 苠 」 (c) 戒语單訂开 戒款前錄子 每餘望碑泰 को पारित 一時ए जाने के बाद राष्ट्रपति की अनुमति की आवश्यकता होती 苠 । 「司चे दिए गए कूट से सही विकल्प का चयन कीजिए : (1) (a) और (c) (2) केवल (b) (3) केवल (c) (4) (a) और (b) (5) उत्तर नहीं देना चाहते (b) A Constitutional Amendment Bill can only be introduced in the Lok Sabha. (c) The Constitutional Amendment Bill once passed needs the assent of the President. Choose the correct option from the codes given below : (1) (a) and (c) (2) केवल (b) (3) केवल (c) (4) (a) and (b) (5) Not attempted 		भाग को संशोधित करने की शक्ति है।		
किया जा सकता है ।be introduced in the Lok Sabha.(c)संविधान संशोधन विधेयक को पारित किए जाने के बाद राष्ट्रपति की अनुमति की आवश्यकता होती है ।(c)The Constitutional Amendment Bill once passed needs the assent of the President.नीचे दिए गए कूट से सही विकल्प का चयन कीजिए :(1)(a) और (c)(1)(a) and (c)(2)केवल (b)(3)केवल (c)(1)(a) and (c)(3)केवल (c)(3)Only (c)(4)(a) and (b)(5)उत्तर नहीं देना चाहते(5)Not attempted			1	
राष्ट्रपति की अनुमति की आवश्यकता होती है । passed needs the assent of the President. नीचे दिए गए कूट से सही विकल्प का चयन कीजिए : Choose the correct option from the codes given below : (1) (a) और (c) (1) (a) and (c) (2) केवल (b) (2) केवल (c) (3) केवल (c) (3) Only (b) (4) (a) और (b) (4) (a) and (b) (5) उत्तर नहीं देना चाहते (5) Not attempted	18 de .			be introduced in the Lok Sabha.
राष्ट्रपति की अनुमति की आवश्यकता होती है । passed needs the assent of the President. नीचे दिए गए कूट से सही विकल्प का चयन कीजिए : Choose the correct option from the codes given below : (1) (a) और (c) (1) (a) and (c) (2) केवल (b) (2) केवल (c) (3) केवल (c) (3) Only (b) (4) (a) और (b) (4) (a) and (b) (5) उत्तर नहीं देना चाहते (5) Not attempted	J.Com.	(c) संविधान संशोधन विधेयक को पारित किए जाने के बाद		
नीचे दिए गए कूट से सही विकल्प का चयन कीजिए : Choose the correct option from the codes given below : (1) (a) और (c) (1) (a) and (c) (2) केवल (b) (2) Only (b) (3) केवल (c) (3) Only (c) (4) (a) और (b) (4) (a) and (b) (5) उत्तर नहीं देना चाहते (5) Not attempted	1	राष्ट्रपति की अनुमति की आवश्यकता होती है ।	1 .	
(1) (a) और (c) (1) (a) and (c) (2) केवल (b) (2) Only (b) (3) केवल (c) (3) Only (c) (4) (a) और (b) (4) (a) and (b) (5) उत्तर नहीं देना चाहते (5) Not attempted	Mr. A.	नीचे दिए गए कट से सही विकल्प का चयन कीजिए :		-
(2) केवल (b) (2) Only (b) (3) केवल (c) (3) Only (c) (4) (a) और (b) (4) (a) and (b) (5) उत्तर नहीं देना चाहते (5) Not attempted				
(3) केवल (c) (3) Only (c) (4) (a) और (b) (4) (a) and (b) (5) उत्तर नहीं देना चाहते (5) Not attempted			· .	
(4) (a) और (b) (4) (a) and (b) (5) उत्तर नहीं देना चाहते (5) Not attempted				
(5) उत्तर नहीं देना चाहते (5) Not attempted			č. 1	
RAMA/A1/Page 2				

RAMA/A1/Page 3





 ओलम्पिक में भारत ने वर्ष 1900 से लेकर 2020 तक किंग स्पर्धा में सर्वाधिक स्वर्ण पदक जीते हैं ? 	8. In Olympics, India has won the maximum number of Gold Medals under which category since 1900 to 2020?
(1) निशानेबाज़ी	(1) Shooting
(2) हॉकी	(2) Hockey
(3) मुक्केबाज़ी	(3) Boxing
	(4) Wrestling
(4) कुश्ती	(5) Not attempted
(5) उत्तर नहीं देना चाहते	
9. 17 सितम्बर 2022 को आयोजित 'रोगी सुरक्षा दिवस' का नारा क्या था ?	9. What was the slogan of the 'Patient Safety Day' which was observed on 17 th September 2022 ?
(1) "स्वास्थ्य, बिना दवा"	(1) "Health Without Medication"
(1) (1) (1) (1) (2) (2) (2) (2) (2) (2) (2) (2) (2) (2	(2) "Meditation Replaces Medication"
	(3) "Medication Without Harm"
	(4) "Health With Yoga"
 (4) "स्वास्थ्य के साथ याग" (5) उत्तर नहीं देना चाहते 	(5) Not attempted
 10. निम्नलिखित में से किस प्लास्टिक का प्रयोग बिजली के स्विच बनाने के लिए किया जाता है ? (1) पॉलिथीन (2) पी वी सी (3) बैकेलाइट (4) टेफ्लॉन (5) उत्तर नहीं देना चाहते 	 10. Which of the following plastics is used for making electrical switches ? (1) Polythene (2) PVC (3) Bakelite (4) Teflon (5) Not attempted
 ^{11.} उस पौध समूह का क्या नाम है, जिसके पौधे नमबीजी होते हैं और बहुवर्षी, सदाबहार तथा काष्ठीय होते हैं ? (1) जिम्नोस्पर्म (2) एंजियोस्पर्म (3) टेरिडोफाइटा 	 11. What is the name of the plant group whose plants bear naked seeds and are usually perennial, evergreen and woody? (1) Gymnosperms (2) Angiosperms
(4) ब्रायोफाइटा	(3) Pteridophyta
(5) उत्तर नहीं देना चाहते	(4) Bryophyta
RAMA/A1/Page 4	(5) Not attempted
रफ कार्य के लिए स्थान / SPA	



- 12. निम्नलिखित में से कौन-सा सही क्रम है ?
 - (1) किलोवाइट > पिटाबाइट > योटाबाइट > मेगाबाइट
 - (2) मेगावाइट > किलोबाइट > टैराबाइट > गिगाबाइट
 - (3) एक्सावाइट > पिटाबाइट > टैराबाइट > गिगाबाइट
 - (4) पिटाबाइट > ज़ेटाबाइट > गिगाबाइट > टैराबाइट
 - (5) उत्तर नहीं देना चाहते
- 13. गूगल, बिंग तथा याहू इनमें से किसके उदाहरण हैं ?
 - (1) सर्च इंजन
 - (2) मोबाइल एप्लीकेशन
 - (3) सॉफ्टवेयर
 - (4) फायरवॉल
 - (5) उत्तर नहीं देना चाहते
- 14. निम्नलिखित में से कौन-सा कथन यूनिफॉर्म रिसोर्स आइडेंटिफायर के बारे में सही है ?
 - (1) यह नियमों का एक समूह है जिसके द्वारा वेब पर आपस
 में जुड़े हुए वेब पेजों को प्राप्त किया जा सकता है
 - (2) यह वेब पर उपलब्ध प्रत्येक संसाधन के लिए एक यूनीक (अद्वितीय) एड्रेस अथवा पथ है।
 - (3) यह नेटवर्क एडैप्टर से जुड़ी एक यूनीक वेल्यू है ।
 - (4) यह एक यूनीक एड्रेस है जिसके द्वारा नेटवर्क के प्रत्येक नोड को अनन्य तरी<mark>के</mark> से <mark>पहचाना</mark> जा सकता है ।
 - (5) उत्तर नहीं देना चाहते
- 15. निम्नलिखित में से कौन सुनिश्चित करता है कि डाटाबेस में डाटा
 15. सटीक (त्रुटिहीन) तथा विश्वसनीय है ?
 - (1) डाटाबेस स्कीमा
 - (2) डाटाबेस कन्स्ट्रेन्ट
 - (3) डाटा डिक्शनरी
 - (4) डाटाबेस इन्स्टेन्स
 - (5) उत्तर नहीं देना चाहते

RAMA/A1/Page 5

- **12.** Which of the following is the correct sequence ?
 - (1) Kilobyte > Petabyte > Yottabyte > Megabyte
 - (2) Megabyte > Kilobyte > Terabyte > Gigabyte
 - (3) Exabyte > Petabyte > Terabyte > Gigabyte
 - (4) Petabyte > Zettabyte > Gigabyte > Terabyte
 - (5) Not attempted

13. Google, Bing and Yahoo are examples of

- (1) Search Engines
- (2) Mobile Applications
- (3) Software
- (4) Firewalls

14.

(5) Not attempted

Which one of the following statements is correct about Uniform Resource Identifier (URI)?

- (1) / It is a set of rules which is used to retrieve linked web pages across the web.
- (2) It is a unique address or path for each resource located on the web.
- (3) It is a unique value associated with a network adapter.
- (4) It is a unique address that can be used to uniquely identify each node in a network.
- (5) Not attempted

Which of the following is used to ensure accuracy and reliability of data in the database ?

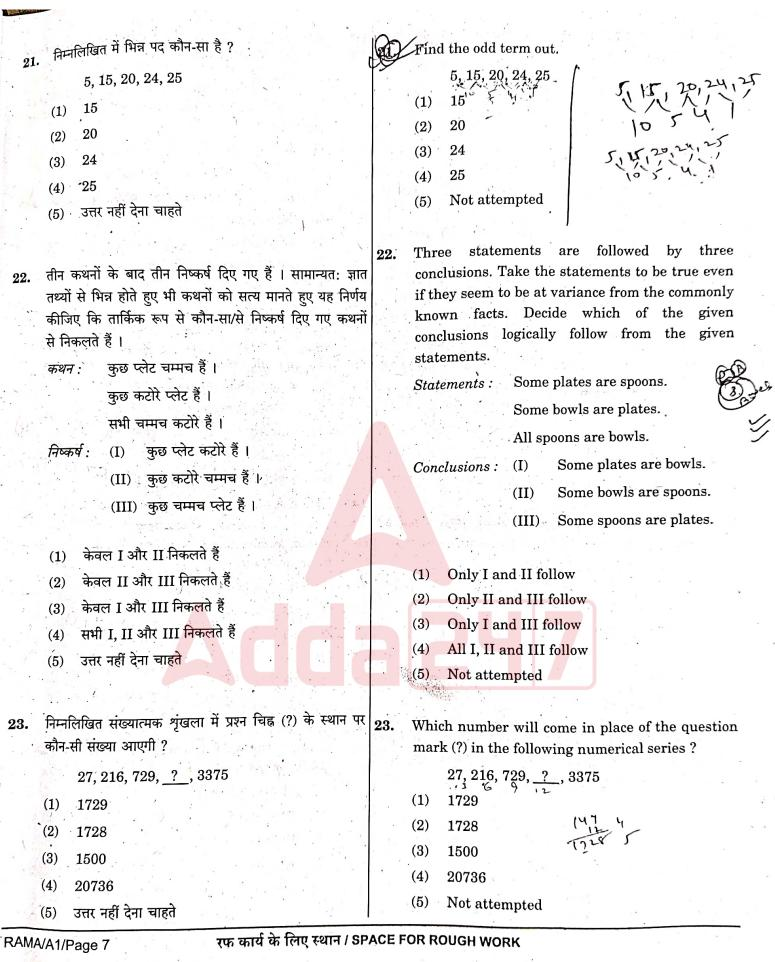
- (1) Database Schema
- (2) Database Constraint
- (3) Data Dictionary
- (4) Database Instance
- (5) Not attempted





16. जिस प्रकार 'BLUNT' का संबंध 'BuTn' से है, उसी प्र (CUADD' का संबंध 'BuTn' से है, उसी प्र		4	
'SHARP' का संबंध किससे होगा ?	'SHARP' is related to <u>?</u> . (1) HspaR	21.	निम्नलि
(1) HspaR	$(1) \text{Hspan} \\ (2) \text{PraHs}$	• 157 M	22
(2) PraHs	$\begin{array}{c} (2) & \text{Hams} \\ (3) & \text{hSaPr} \end{array}$	No. State	(1)
(3) hSaPr	(4) AhSpR		(2)
(4) AhSpR	(5) Not attempted		(3)
(5) उत्तर नहीं देना चाहते			
17. जिस प्रकार 'ANGLES' का संबंध 'GNASEL' से है, उर	सी 17. 'ANGLES' is related to 'GNASEL' in the sam	Ser la	(4)
प्रकार 'SQUARE' का संबंध किससे होगा ?	way as been	Not -	(5)
	(1) UQSERA	(inj:	
	(1) UQSARE (3) USQERA	22.	तीन क
김 씨는 것을 알려야 한다. 귀엽에 가지 않는 것을 하는 것이 없는 것을 하는 것을 수가 없다. 가지 않는 것을 하는 것을 하는 것을 수가 없는 것을 수가 없는 것을 수가 없는 것을 수가 없는 것을 수가 없다. 이렇게 하는 것을 수가 없는 것을 수가 없다. 이렇게 하는 것을 수가 없는 것을 수가 없다. 이렇게 있는 것을 수가 없는 것을 수가 없다. 이렇게 집에 있는 것을 수가 없는 것을 수가 없다. 이렇게 집에 있는 것을 수가 없는 것을 수가 없다. 이렇게 있는 것을 수가 없는 것을 수가 없다. 이렇게 있는 것을 수가 없는 것을 수가 없다. 이렇게 않는 것을 수가 없는 것을 수가 없다. 이 하는 것을 것을 수가 없는 것을 것을 수가 없는 것을 수가 없다. 것을 것을 것 같이 않는 것을 것을 수가 없는 것을 것 않는 것을 수가 없다. 것을 것 같이 하는 것을 것 같이 않는 것을 것 같이 않는 것을 수가 없는 것을 것 같이 않는 것을 수가 없다. 것을 것 않는 것을 수가 없는 것을 수가 없는 것을 수가 없는 것을 수가 없는 것을 수가 않는 것을 수가 않는 것 같이 않는 것을 수가 않는 것을 수가 않는 것을 수가 않는 것 않는 것을 것 같이 않는 것을 수가 않는 것 않는 것 않는 것을 수가 않는 것 않는 것을 수가 없다. 것을 것 같이 않는 것 않는		44.	तथ्यों सं
(3) USQERA	(4) UQSREA		कीजिए
(4) UQSREA	(5) Not attempted		से निक
(5) उत्तर नहीं देना चाहते	18. Find the odd one out.		कथन :
18. निम्नलिखित में भिन्न पद ज्ञात कीजिए ।			9997.
16. (1) सभाभवन – कुर्सी		1.	1
	(2) Petal – Flower	1	
(2) पंखुड़ी – फूल	(3) Finger – Hand		निष्कर्ष :
(3) अंगुली – हाथ	(4) Brick – Wall		11 11
(4) ईट – दीवार	(5) Not attempted		*
그 방법 전에 대한 것 같은 것이 되는 것같이 다는 것 같아. 아이들 것이 많은 것 같은 것이 있는 것 같아. 이 것 같아.	19. Select the combination of numbers so that the letters arranged accordingly will form a		
19. एस सख्या संयोजन का चयन काजिए जिसक अनुसार अपरा गा	meaningful word :	(1	 के
व्यवस्थित किए जाने से एक सार्थक शब्द बनाया जा सके :	meaningful word: G N A E H R 1 2 3 4 5 6 5 3 2 1 4 6 F = 1 2 4 6	(2) के
GNAEHR	123456 HANGER		2)
1 2 3 4 5 6	1 2 3 4 5 6 532 1 4 6	(i	
⁽¹⁾ $5, 3, 1, 2, 4, 6$	(1) $5, 3, 1, 2, 4, 6$	(4	4) सभ
(2) 5, 3, 2, 1 4 6	(1) 5, 3, 1, 2, 4, 6 (2) 5, 3, 2, 1, 4, 6 (3) 5, 3, 1, 2, 6, 4 532 532 $6e^{a}$	(8	5) उत्त
(3) 5,3,1 9 6 4	(3) 5, 3, 1, 2, 6, 4 (3)	· • •	
3,560,	(4) 3, 5, 6, 2, 4, 1		· · ·
	(5) Not attempted	23. नि	नेम्नलिखि
			हौन-सी र
$\frac{dABC}{dE} QRSOPMNIIII + 123/5 20.$	X Y Z A B C Q R S O P M N J H I # ÷ 1 2 3 4		
20. $XYZABCQRSOPMNJHI# \div 12345$ $c_{1}\pi_{5}\frac{1}{2}$ c_{2} c_{2} c_{3} c_{3} c_{3} c_{4} c_{5} c_{2} c_{3} c_{4} c_{5} c_{2} c_{3} c_{4} c_{5} c_{4} c_{5} c_{4} c_{5} c_{4} c_{5} c_{4} c_{5} c_{4} c_{5}	Which of the following is third to the right of the		27
(1) 🔐 र कोन-सा होगा २	element which is exactly in the middle of t^{H}	(]	1) 17
$(2) \qquad N \qquad $	given sequence ?	-11	1 .
(3) 1	(1) M	` (2	· ·
(4) H	(2) N	(3	3) 15
(5) 377		(4	4) 20
RAMAVA1/Por	(3) J		Ś.
age 6	(4) H	(5	5) उत्त
	(5) Not attempted	RAMA/A	A1/Pag
^{फि} कार्य के लिए स्थान / SPACE FO	ROUGH WORK	1	
	M() - 이번 이번 소리가 가지 전 전 번 전 전 전 전 전 전 전 전 전 전 전 전 전 전 전 전		
		100	









No.

~

a restaurant. One	
delivery boys met with a minor accident rushing to deliver the food on time. He needs for 5 days. Which of the following actions you take? (1) You will terminate him from the service (2) You will suspend him for 5 days. (3) You will ask him to go on leave without for 5 days. (1) You will give him paid leave for 5 days will also pay for medical expenses.	
$a \in [3]$ 25. 'A', 'B', 'C', 'D', 'E' and 'F' are six persons. 'C $5 \notin [1]$ older than 'D'. 'A' is the youngest. 'B' and D', $\delta \notin [2]$ of equal age. 'B' is older than 'E'. 'C' is y_{0ung}	4) 300 5) उत्तर
(1) C and D (2) C and E (3) F and E (4) F and C $5 - 2 = \beta$	वदि किसी व और 'old a तो उसी कूट (1) da
(5) Not attempted 26. Which number will replace 'X' in the give numerical series ?	(2) pa (3) / ta
$\begin{array}{cccccccccccccccccccccccccccccccccccc$	(4) na (5) उत्त
(4) 63 30. (5) Not attempted सकने 95 गण	भिन्न पद है ।
27. Find out the word which	(1) H
SUPERVISION	(2) T
(2) POISON	(3) N (4) I
(4) NERVOUS	(5)
RA	MA/A1/P
ा ति नि सि ने इ है ? सक	rushing to deliver the food on time. He feed by for 5 days. Which of the following actions y_{00} itake? (1) You will terminate him from the service of (2) You will suspend him for 5 days. (3) You will ask him to go on leave without for 5 days. (4) You will give him paid leave for 5 days. (5) Not attempted (6) (7) z_{0} (2) z_{0} (2) z_{0} (3) z_{0} (4) You will give him paid leave for 5 days. (5) Not attempted (7) z_{0} (2) z_{0} (2) z_{0} (3) z_{0} (2) z_{0} (4) z_{0} (4) z_{0} (4) z_{0} (4) z_{0} (5) Not attempted (7) z_{0} (7) z





er)

Ì

	/
अजय के जन्मदिन के अवसर पर 100 बच्चों में बराबर मात्रा में	28. On Ajay's birthday, chocolates were to be
चॉकलेट वितरित किए जाने थे । वह केवल 70 बच्चों में	distributed equally among 100 children. He could
चॉकलेट वितरित कर सका ताकि प्रत्येक बच्चे को 3 चॉकलेट	distribute to 70 children only so that each child
अतिरिक्त मिल सकें । वितरण के लिए कुल कितने चॉकलेट	got 3 chocolates extra. How many total
उपलब्ध थे ?	chocolates were available for distribution ?
(1) 700 -70 (21)	
() 010 () () () () () () () () () () () () ()	1. (1) 100 Tores
(2) 210 (00 - 70 - 71)	(2) 210
उपलब्ध थे? (1) 700 (2) 210 (3). 900 (4) 300 (1) 700 = 40 (21) (2) 210 = 40 (21) (2) 210 = 40 (21) (2) 210 = 40 (21) (2) 210 = 40 (21) (3) - 40 (21) (3	(3) 900 Joni (1)
(4) 300	$\begin{array}{cccccccccccccccccccccccccccccccccccc$
(5) उत्तर नहीं देना चाहते	(5) Not attempted
	(J) Itol allompica
29. यदि किसी कूट भाषा में 'over and above' को 'da pa ta'	
29. याद किसी कूट मापी में over and above' की 'da pa ta' और 'old and beautiful' को 'sa na pa' लिखा जाता है,	29. In a certain code language 'over and above' is
तो उसी कूट भाषा में 'and' को किस प्रकार लिखा जाएगा ?	written as 'da pa ta' and 'old and beautiful' is
	written as 'sa na pa'. How is 'and' written in that
(1) da	code language? $\omega d = = \rho \alpha$
(2) pa	(1) da
(3) / .ta	(2) pa
(4) na	(3) ta
(5) उत्तर नहीं देना चाहते	
	(4) na
	(5) Not attempted
30. भिन्न पद का पता लगाइए जो अलग तरीके से कूटित किया गया	
है। इन्हें स्थित के दिन्दी के किस्तु के कि	30. Find the odd one out which is coded differently.
(1) HOPE : EHPO	(1) HOPE: EHPO
(2) TUNE : ETNU	
(3) MORE : ERMO	(2) TUNE : ETNU
이 같은 것이 같은 것이 같은 것이 같은 귀엽을 많이	(3) MORE : ERMO
(4) PLAY : YPAL	(4) PLAY : YPAL
(5) उत्तर नहीं देना चाहते	(5) Not attempted

RAMA/A1/Page 9

रफ कार्य के लिए स्थान / SPACE FOR ROUGH WORK

9)





	31. The closest approximation of the
31. निम्न गुणनफल	product
0.3333 imes 0.25 imes 0.499 imes 0.125 imes 24का निकटतम मान है :	$0.3333 \times 0.25 \times 0.499 \times 0.125 \times 24$ $35.$ याद A site is :
1	1 की अ
$(1) \frac{1}{8} \qquad \qquad$	$(1) \frac{1}{8} \qquad \qquad$
(2) $\frac{3}{4}$ 3, 2/5 × 10 100 10	$ \begin{array}{cccccccccccccccccccccccccccccccccccc$
$(3) \frac{3}{8} \qquad \qquad$	
3	o (5)
$(4) \frac{2}{5}$	$(4) \frac{2}{5}$. $(4) \frac{2}{5}$
(5) – उत्तर नहीं देना चाहते	(5) Not attempted 36. श्रा 2 मज़द्
32. यदि x एक 3-अंकीय संख्या है और y, x के अंकों को किसी	भी 32. If x is a 3-digit number and y is a num है।
क्रम में बदल कर बनने वाली संख्या हो, तो संख्या (x -	y) obtained by permuting the digits of x in. जिस
सदैव विभाजित होगी :	manner, then $(x - y)$ is always divisible by: (1)
(1) 4 से	(1) 4 100 m (1)
(2) 6 से	$(2) 6 \qquad \qquad$
(3) 9 से	$(3) 9 \qquad \qquad$
(4) 12 से	$(4) 12 \qquad (4)$
(5) उत्तर नहीं देना चाहते	(5) Not attempted (5)
33. दो संख्याओं का योगफल 45 है तथा उनका अन्तर योगफल क	33. The sum of two numbers is 45 and the
9वाँ भाग है। संख्याओं का LCM है:	unicicilite is one-minth of the sum. Then is
(1) 100	LCM is: (1) 100 (2) 150 (3) 200 (4) 250 LCM is: n+J = 4J एक n-J = 4 (4) 3計 モモビ (4) (1)
(2) 150	(1) 100 (2) 150 $\chi - J^2 - \frac{1}{2}$ He He
(3) 200	(2) 150 (3) 200 (1) (1)
(4) 250	$\begin{array}{cccccccccccccccccccccccccccccccccccc$
	$(1) 200 \qquad \qquad$
34. तीन विभिन्न टैफिक लाइटम, जो तीन निषिज रिजन कि	사실 것은 것은 것을 가지 못했다. 소설가 같은 것을 가지 않는 것이 가지 않는 것이 있다. (C)
34. तीन विभिन्न ट्रैफिक लाइट्स, जो तीन विभिन्न सिग्नल बिंदुओं पर लगी हैं, क्रमश: 45 सेकंड, 75 सेकंड तथा 90 सेकंड के बाद	34. The traffic lights at three different signal $p^{(4)}$
बदल रही हैं । यदि यह तीनों एक साथ 7 : 20 : 15 घंटे पर	change after every 45 seconds, 75 seconds (5 90 seconds respectively If all abut
बदलती हैं, तो अगली बार यह कितने बजे एक साथ बदलेंगी ?	sinultaneously at 7 · 20 · 15 house (1)
 (1) 7:28:00 घंटे 	next change again simultaneously at : $38.$
(2) 7:27:45 घंटे	(1) $7:28:00$ hours $1 - 75^{\circ}$ (1)
(3) 7:27:30 घंटे	(2) $7:27:45$ hours (2)
	(3) $7:27:30$ hours (3)
(4) 7:27:50 번군	
(5) उत्तर नहीं देना चाहते	(5) Notett
RAMA/A1/Page 10 रफ कार्य के लिए स्थान (SP	(5) Not attempted
RAMA/A 1/Page 10 रफ कार्य के लिए स्थान / SPA	ACE FOR ROUGH WORK
말 가지 않는 것이 같은 것이 많이 많이 많이 했다.	\mathcal{L}
	('.°, X) . 5' . (
	3 10:15 31 20 6
	A TANK TO A TANK
A Contraction of Difference Harris	Nº KAZZ Z
V	15 . W. 128. 1





B- FPX109 - F87

यदि A की आय, B की आय से 10% अधिक है तथा B की 35. आय, C की आय से 20% कम है, तो क्रमशः A, B तथा C की आय में अनुपात है :

11:10:8 (1)

35.

- 22:20:25 (2)
- 10:9:7 (3)
- 22:18:25 (4)
- उत्तर नहीं देना चाहते (5)

श्री X के पास कुछ धनराशि है । वह इस धनराशि को पाँच 36. 36. मज़दूरों में $\frac{1}{2}: \frac{1}{3}: \frac{1}{4}: \frac{1}{5}: \frac{1}{7}$ के अनुपात में बाँटना चाहता है । उसके पास कम-से-कम कितनी धनराशि होनी चाहिए, जिससे प्रत्येक मज़दूर को पूर्ण संख्या में रुपए प्राप्त हों ?

(1) ₹ 358

- (2)₹ 420
- (3)₹,512
- (4) ₹ 599
- (5) उत्तर नहीं देना चाहते

तीन धनात्मक संख्याएँ हैं । इन तीनों संख्याओं के औसत का 37. 37. एक-तिहाई, सबसे बड़ी संख्या से 8 कम है । सबसे छोटी संख्या और दूसरी सबसे छोटी संख्या का औसत 8 है । सबसे बड़ी संख्या क्या है ?

(1)9

- (2)10
- (3) 11
- .(4) 14
- (5) उत्तर नहीं देना चाहते

 $(\sqrt[3]{1331} \times \sqrt[3]{216} + \sqrt[3]{729} + \sqrt[3]{64})$ बराबर है : 38. (1) 13.62 (2) 79 (3) 14.82

(4) 90.88

(5) उत्तर नहीं देना चाहते RAMA/A1/Page 11

रफ कार्य के लिए स्थान / SPACE FOR ROUGH WORK

38.

If the income of A is 10% more than that of B and the income of B is 20% less than that of C, then the incomes of A, B and C, respectively, are in the ratio :

- 11:10:8 (1)22:20:25(2)
- 10:9:7 (3)
- 22:18:25 (4)
- Not attempted (5)

Mr. X has some money with him. He has to distribute this money among five labourers in the ratio $\frac{1}{2}: \frac{1}{3}: \frac{1}{4}: \frac{1}{5}: \frac{1}{7}$. What is the minimum amount he should have, so that each labourer 280: 40: 168.12 400: 168.12 gets an exact number of rupees? ₹ 358 (1)

- ₹ 420 (2)
- ₹ 512 (3)
- (4)₹ 599
- Not attempted (5)

There are three positive numbers. One-third of the average of all the three numbers is 8 less than the greatest number. The average of the smallest and the second smallest number is 8. What is the greatest number ?

- 9 (1)(2)10
- (3) 11 (4)14

(1)

(2)

(3)

(4)

(5)

Not attempted (5)

13.62

14.82

90.88

Not attempted

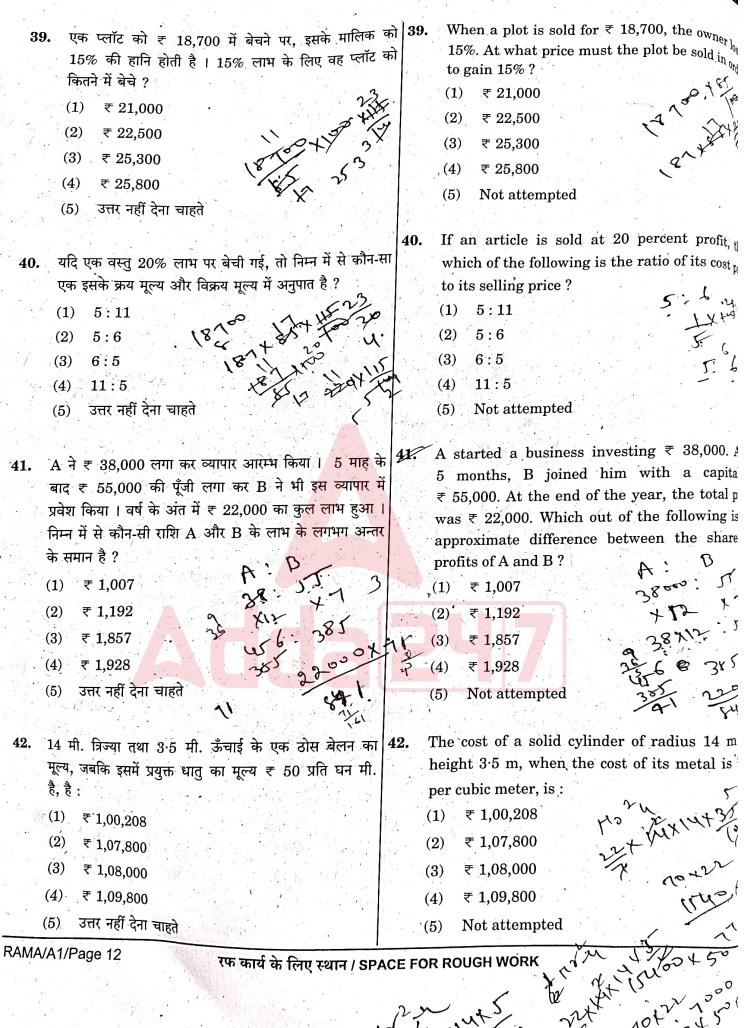
79

- $(\sqrt[3]{1331} \times \sqrt[3]{216} + \sqrt[3]{729} + \sqrt[3]{64})$ is equal to :
 - 11+6+ 9#4 66+1 29

2 (21+2)+2 J-21,2 3 - 34+2-34=2 3 - 34+2-34=2 3 - 24=2

Adda 24 7





GET IT ON Google Play

₹ 126 प्रति किलोग्राम तथा ₹ 135 प्रति किलोग्राम की चाय 43. की प्रकार को एक तीसरी प्रकार की चाय में 1:1:2 के अनुपात में मिलाया गया । यदि मिश्रण का मूल्य ₹ 153 प्रति किलोग्राम है, तो तीसरी प्रकार की चाय का प्रति किलोग्राम मूल्य हे :

43.

- ₹ 169.50 (1)
- ₹ 170.00 (2)
- ₹ 175.50 (3)
- ₹ 180.00 (4)
- उत्तर नहीं देना चाहते (5)
- एक आदमी और एक लड़का मिल कर खुदाई का एक कार्य 44. 40 दिन में कर सकते हैं जबकि उनकी खुदाई करने की गति का अनुपात 8 : 5 है । यदि लड़के को अकेले खुदाई के लिए लगाया जाए, तो वह इस कार्य को कितने दिनों में पूरा कर पाएगा ?
 - 52 दिन (1)108:1
 - (2).68 दिन
 - 80 दिन (3)
 - · (4) 104 दिन
 - उत्तर नहीं देना चाहते (5)
- एक धनराशि साधारण ब्याज पर 7 वर्षों में दुगुनी हो जाती है । 45. वह कितने वर्षों में चार गूनी हो जाएगी ?
 - (1)18 वर्ष
 - (2)21 वर्ष
 - (3)38 वर्ष
 - (4) 42 वर्ष
 - (5)उत्तर नहीं देना चाहते
- RAMA/A1/Page 13
- रफ कार्य के लिए स्थान / SPACE FOR ROUGH WORK

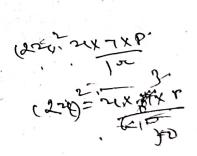
1

Tea worth ₹ 126 per kg and ₹ 135 per kg are mixed with a third variety of tea in the ratio 1:1:2. If the mixture is worth \neq 153 per kg, the price of the third variety per kg is :

- ₹ 169.50 (1)
- ₹ 170.00 (2)
- ₹ 175.50 (3)
- ₹ 180.00 (4)
- Not attempted (5)
- 126: 135 126+ 135 261+24= 153×
- A man and a boy together can do a certain 44. amount of digging in 40 days. Their speeds in digging are in the ratio 8 : 5. How many days will the boy take to complete the work if engaged alone ? 1 M+110=40 1900-400 19:5
 - (1)52 days
 - (2)68 days
 - 80 days (3)
 - 104 days (4)
 - Not attempted (5)

45. A sum of money at simple interest doubles in 7 years. It will become four times in :

- 18 years (1)
- (2)21 years .
- 38 years (3)
- (4)42 years
- (5) Not attempted



Y.





Read the following passage carefully and questions 46, 47 and 48.	answer 49. Choose the word which is opposite in η_{t} the word underlined.
한번째 집에 가 많이 한 것으로 한 번째 전에서 주셨다.	
India is one of the oldest civilizations of the	world, "Earthquakes are frequent in Japan."
which offers a kaleidoscope of cultural experience	es. The ' (1) extinct
country has a rich heritage and numerous attra	ctions. (2) unusual
It stretches from the snow-capped Himalayan pe	eaks to (3) few
the tropical rain forests of the south co	vering (4) rare
32,872,263 square kilometers. It is the world's se	eventh
largest country, distinguished from the rest of A	sia by
mountains and the sea which gives the cour	ntry a
distinct geographical identity. India showca	ses a 50. Choose the word which is opposite in m_e
variety of heritage resources crafted hundreds of	years the word underlined.
ago from huge heritage sites to pristine sea-be	aches. "She is <u>slender</u> in figure."
Tourism contributes to substantial economic,	social, (1) strong
cultural, educational and political development	t that (2) frail
generates both direct and indirect employment.	(3) stout
46. Tourism as an industry also contributes t	(4) (slim)
country's :	(5) Not attempted
(1) population and employment.	(o) Not attempted
(2) agriculture and religion.	
(3) education and employment.	51. Choose the alternative which best over
(4) religion and statistics.	51. Choose the alternative which best express meaning of the underlined idiom.
	Her speech is always full of <u>tall stories</u> .
(5) Not attempted	(1) long tales
47. Besides the world's oldest civilizations, Inc.	
also the world's largest country.	(3) exaggerated tales
(1) third	
(2) fifth	
(3) tenth	(5) Not attempted
(4) seventh	50 T
(5) Not attempted	52. In the following question, out of the
이 가지 않는 것 같은 것 같은 것 같은 아이는 아이들에게 많이 많았다.	alternatives, choose the one which a substituted for the given sentence.
48. Find out a word from the above passage v	-late a state of the state of t
means a country's history, traditions and ou	which "An apartment building in which each apa liture is owned separately by the people living in
	also containing shared areas."
(1) identity	(1) Condominium
(2) heritage	(2) Multiplex
(3) pristine	(3) Duplex
(4) attractions	(4) Caravan
(5) Not attempted	(T) Caravan

कार्य के लिए स्थान / SPACE FOR ROUGH WORK

Î

1

Outorageous

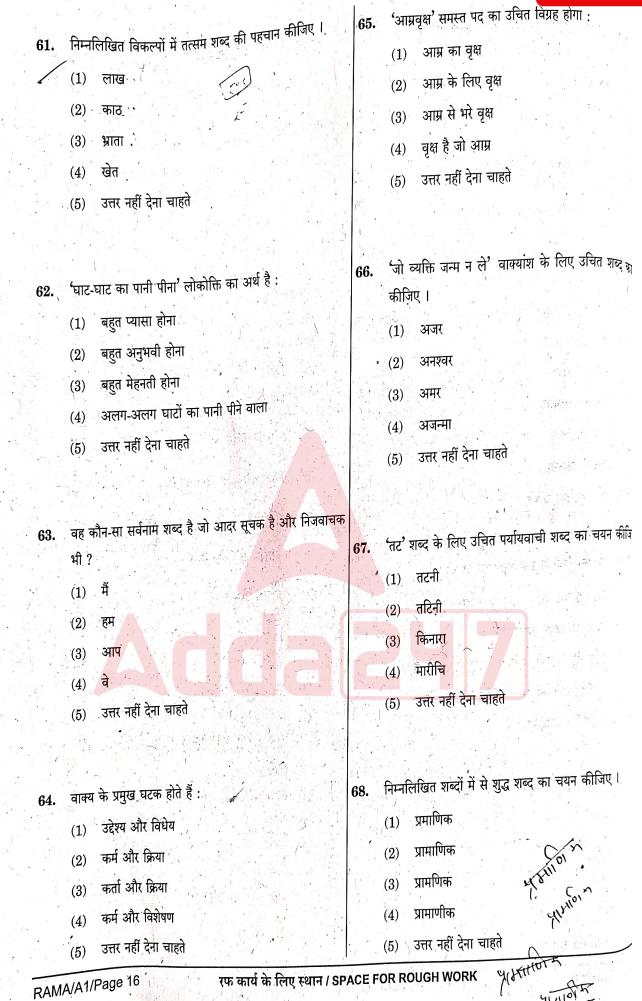
1

101	57. Pick out the correct indirect speech form of the
(1) Outregeous	following sentence.
(2) Outrageous	"I have bought a house," he said.
(3) Outragous	(1) He said that he had bought a house.
(4) Outrajious	(2) He said that he has bought a house.
(5) Not attempted	(3) He said that he bought a house.
Choose the correct passive voice form of the	
following sentence.	(4) He said that he would buy a house.
Sheetal will have finished the work.	(5) Not attempted
(1) The work is finished by Sheetal.	
(2) The work will be finished by Sheetal.	58. Choose the most appropriate preposition to fill in
(3) The work will have been finished by	the blank.
Sheetal.	She succeeded dint of perseverance and
(4) Sheetal will finish the work in due time.	hard work.
(5) Not attempted	(1) for
Rearrange the following parts of a sentence	(2) from
labelled as PQRS to make a meaningful sentence.	
P. deeds is to be	(4) to
Q. on to the future	(5) Not attempted
R. the power of noble	
S. preservèd and passed	59. The old man is looking forward the
(1) RSQP	visits of his grandchildren.
(2) SQPR	(1) for
(3) PQSR	
(4) ~ RPSQ	(2) in
(5) Not attempted	(3) to
	(4) with
Pick out the part of the sentence which has an error. If there is no error, your answer is (4).	(5) Not attempted
The simplest method	60. Fill in the blank with the appropriate option
A	given below.
of welding two pieces of metal together	The Battle of Waterloo was won o
is by	Eton.
is known as pressure welding.	(1) with the play field
(1) A C	(2) on the playing fields
(2) B (3) C	(3) for play fielded
	(4) in the played
(4) No error (5) Not attempted	(5) Not attempted
MA/A1/Page 15 रफ कार्य के लिए स्थान / SI	PACE FOR ROUGH WORK

RAMA/A1/Page 15 रफ कार्य के लिए स्थान / SPACE FOR R out ha











69.	दिए गए किस शब्द में 'उपसर्ग' का उपयुक्त प्रयोग किया गया	73.	अयादि संधि का उदाहरण <i>नहीं</i> है :
	है?		(1) श्रावण
	(1) सरताज		
	(2) রাজ		(2) उच्छ्वास
	(3) बाज 3		(3) गवेषणा
THE.	(4) नाज		(4) शयन
	(5) उत्तर नहीं देना चाहते	14. s	(5) उत्तर नहीं देना चाहते
		2	(ב) אוג יפו עיו שופע
70.	'विहग-विहग फिर चहक उठे ये पुंज-पुंज।'		
	वाक्य में 'विहग' और 'पुंज' की आवृत्ति के कारण कौन-सा		
	अलंकार है ?	74.	दिए गए किस वाक्य में कारक चिह्न का सर्वाधिक उपयुक्त प्रयोग
• 8	(1) व्यतिरेक अलंकार	2	हुआ है ?
	(2) अनुप्रास अलंकार		(1) मैंने आज खेलने नहीं जाना है ।
5 515	(3) वीप्सा अलंकार		
	(4) उत्प्रेक्षा अलंकार		(2) सुबह देर में उठना ठीक नहीं है।
	(5) उत्तर नहीं देना चाहते		(3) यह किताब दो सौ तीस रुपए से बिक गई।
			(4) ये खिलौने मेरी बेटी के हैं।
71.	विराम चिह्नों की दृष्टि से सर्वाधिक शुद्ध वाक्य है :		(5) उत्तर नहीं देना चाहते
	(1) खेत, बगीचा, घर — सब पर कुहासा छा रहा था।		
	(2) हे ! लड़के, इधर आओ ।		
	(3) वह हिन्दी, अंग्रेजी, और जर्मन भाषा जानती है।		
	(4) आपसी झगड़ों का निपटारा; कर लेना चाहिए ।	75.	'कक्ष के बहुत गर्मी है' वाक्य के रिक्त स्थान के लिए
100	(5) उत्तर नहीं देना चाहते.	14 - Y	'बाहर' शब्द का सर्वाधिक उपयुक्त विलोम शब्द चुनिए।
		-1	(1) नींचे
72.	'गायक' शब्द में प्रयुक्त 'प्रत्यय' है :		
	(1) यक		(2)) भीतर
	(2) अक		(3) बीच में
	(3) ऐक	· · · · ·	(4) ऊपर
T	(4) क	6	(5) उत्तर नहीं देना चाहते
	(5) उत्तर नहीं देना चाहते		עסא שאויר ווערו אופעו
1.464	VA1/Page 17 रफ कार्य के लिए स्थान / SP	ACE F	OR ROUGH WORK
- 2		, in	



जी 76. Which language was accorded the status
ज़ी 76. Which language was accorded the status $_{0}$ second official language in Haryana in 2010
(1) English (2) Urdu
(2) Urdu (3) Punjabi
(3) Fulljabi (4) Haryanvi
(5) Not attempted
77. Which among the following personalities
Haryana réceived the Padma Shri award in
in the field of sports ?
(1) Sandeep Singh
(2) Sumit Antil
(3) Bajrang Punia
(4) Yuvraj Singh
(5) Not attempted
$\mathbf{\overline{4}}$ 78. (In which year was SAI National Boxing Act
78. (In which year was SAI National Boxing Action (Reptack) inaugurated ?
(Rontak) manger
(1) 2019
(2) 2018
(3) 2016
(4) 2017
(5) Not attempted
79. Sportsperson Seema Punia Antil hails
79. Sportsperson Seema Punia Antil hails which village in Haryana?
이 가슴에 가지 않는 것이 있는 것이다. 이 것이 가슴이 가지 않는 것이 가지 않는 것이다. 이 것이 있는 것이다. 이 가지 않는 것이 있는 것이 있는 것이 있는 것이 있는 것이 있는 것이 있는 것이 가 있다. 이 가 있는 것이 없다. 것이 있는 것이 없는 것이 없는 것이 없는 것이 없는 것이 없다. 것이 있는 것이 없다. 것이 있는 것이 없는 것이 없는 것이 없는 것이 없는 것이 없다. 것이 없는 것이 없 않는 것이 없는 것이 없는 것이 없는 것이 없다. 것이 없는 것이 없다. 것이 없는 것이 없이 것이 없는 것이 없 않이 없다. 것이 없는 것이 없이 없다. 것이 없는 것이 없는 것 않이 없는 것이 없는 것이 없 않이 않이 않아. 것이 없는 것이 없다. 것이 없는 것이 없는 것이 없는 것이 없는 것이 없다. 것이 없는 것이 없는 것이 없는 것이 없는 것이 없다. 것이 없는 것이 없 않이 않 않 것이 것 않아, 것이 않아, 않아, 않아, 것이 않아,
(2) Khandra
(3) Khewda
(4) Kaluwas
(5) Not attempted
80. Which Haryanvi film released in 2015 re
80. Which Haryanvi IIIII Teleased III two National Awards ?
G1
(1) Beera Shera
(2) Chand Chakori
(3) Pagdi
(4) Veer Ghatotkach(5) Not attempted



Google Play छाज आभूषण महिलाओं द्वारा कहाँ पहना जाता है ? Where is the Chhaj ornament worn by women? 81. Forehead माथा (1)(1).' Neck (2)गर्दन (2)Hand (3)हाथ (3) Waist (4)कमर (4)उत्तर नहीं देना चाहते Not attempted (5)(5) हरियाणा का कौन-सा नृत्य रूप शिव और पार्वती को समर्पित 82. Which dance form of Haryana is dedicated to 32. Shiva and Parvati? き? Manjira Dance (1)(1) मंजीरा नृत्य Lasya Dance (2)लास्य नृत्य (2)**Ratwai** Dance (3)रतवाई नृत्य (3)**Gangor** Dance (4)गंगोर नृत्य (4) Not attempted (5) उत्तर नहीं देना चाहते (5) Consider the following statements : निम्नलिखित कथनों पर विचार कीजिए : 83. 33. Chope is a style of shawl manufactured in (a) चोप. हरियाणा में निर्मित शॉल का एक रूप है। (a) Haryana. शॉल के इस रूप को फुलकारी के नाम से भी जाना जाता (b) This shawl style is also known as Phulkari. (b) है । Which of the statements given above is/are उपर्युक्त में से कौन-सा/से कथन सही है/हैं ? correct? केवल (a) (1)Only (a) (1)केवल (b) (2)Only (b) (2)(a) एवं (b) दोनों (3). Both (a) and (b) (3)(a) एवं (b) में से कोई नहीं (4)Neither (a) or (b) (4)उत्तर नहीं देना चाहते (5)(5)Not attempted 1770 ई. में नजीब-उद्-दौला <mark>की</mark> मृत्यु के <mark>ब</mark>ाद उनका 84. After the death of Najib-ad-Dawlah in 1770 AD, राजसिंहासन किसे मिला ? who ascended his throne ? (1)अहमद शाह अब्दाली Ahmad Shah Abdali (1)(2)जबित ख़ान (2)Jabit Khan नजफ ख़ान (3)(3)Najaf Khan (4) महादजी सिंधिया Mahadji Scindia (4) उत्तर नहीं देना चाहते (5)Not attempted (5)हरियाणा की प्रसिद्ध बड़खल झील का निर्माण कब किया गया 35. 85. When was the famous Badkhal lake of Haryana developed ? था ? (1)In 1940 (1)वर्ष 1940 में (2) · In 1947 (2)वर्ष 1947 में (3)In 1950 (3)वर्ष 1950 में In 1974 (4)(4) वर्ष 1974 में

RAMA/A1/Page 19

उत्तर नहीं देना चाहते

(5)

रफ कार्य के लिए स्थान / SPACE FOR ROUGH WORK

(5)

Not attèmpted

		7
AU	Ud	
		لاست

Google Play गण्ण म नावर्ष गए हारवाणा का जला क प्राप्ता Haryana given in Column I with their ph कॉलम II में दिए गए उनके वर्तमान नामों से सुमेलित कीजिए : names in Column II : कॉलम । कॉलम II Column I साइरशैक Ι. सिरसा a. Sairishaka a. I. कानौड कैथल II. b. b. II. Kanoud कपिस्थल पानीपत III. c. c. III. Kapisthal महेन्द्रगढ़ पांडप्रस्थ IV. d. d. IV. Panduprastha I-b; II-c; III-d; IV-a I-b; II-c; III-d; IV-a (1)(1) (2) I-a; II-d; III-b; IV-c (2)I-a; II-d; III-b; IV-c I-d; II-a; III-b; IV-c (3) (3)I-d; II-a; III-b; IV-c (4) I-c; II-b; III-a; IV-d I-c; II-b; III-a; IV-d (4) Not attempted (5)उत्तर नहीं देना चाहते (5)Where is Baba Ladaana Tirth Sthal situated? 87. 87. बाबा लदाना तीर्थ स्थल कहाँ स्थित है ? Rewari (1) रेवाड़ी $(1)_{i}$ Jind (2)जींद (2)Ambala (3) अंबाला (3) (4) Kaithal कैथल (4) Not attempted (5)उत्तर नहीं देना चाहते (5)Which of the following committees is 88. appointed by the Panchayat Samiti accordin हरियाणा पंचायती राज अधिनियम, 1994 के अध्याय X के Chapter X of the Haryana Panchayati Raj अनुसार निम्नलिखित में से कौन-सी समिति पंचायत समिति द्वारा 1994? नियुक्त नहीं की जाती ? Social Justice Committee (1)(1) सामाजिक न्याय समिति **General** Committee (2)(2)सामान्य समिति Health and Welfare Committee (3)(3) स्वास्थ्य एवं कल्याण समिति Finance, Audit and Planning Committee (4) (4) वित्त, लेखा-परीक्षा (ऑडिट) एवं योजना समितियाँ (5) Not attempted उत्तर नहीं देना चाहते (5)When was the first permanent Lok Adalat se 89. 89. हरियाणा में पहली स्थायी लोक अदालत की स्थापना कब हुई? in Haryana ? (1) 17 जनवरी, 1955 17th January, 1955 $(1)^{-1}$ (2) 10 मई, 2005 10th May, 2005 (2)(3) 7 अगस्त, 1998 7th August, 1998 (3) 1 नवम्बर, 1966 (4)1st November, 1966 (4)

GET IT ON

Column II

Sirsa

Kaithal

Panipat

Mahendragarh

उत्तर नहीं देना चाहते (5)

RAMA/A1/Page 20

88.

रफ कार्य के लिए स्थान / SPACE FOR ROUGH WORK

(5)

Not attempted



ती हरियाणा के किस जिले में सर्वाधिक वर्षा होती है ?		Whi	ab district of Harvana receives the Lishort	
90. (1) हिसार	90.	90. Which district of Haryana receives the highest rainfall?		
(2) अम्बाला		(1)	Hisar	
(3) कुरुक्षेत्र	1.1	(1) (2)	Ambala	
(4) भिवानी	а КВ 1 -	(3)	Kurukshetra	
(5) उत्तर नहीं देना चाहते	. . 	(4)	Bhiwani	
	1	(5)	Not attempted	
91. हरियाणा में ब्लू बर्ड लेक कहाँ स्थित है ?	•			
(1) हिसार	91.	5 st 1	re is the Blue Bird lake located in Haryana ?	
₍₂₎ जींद	1.1	(1)	Hisar	
(3) / फरीदाबाद		(2)	Jind	
(<u>4)</u> करनाल		(3)		
(5) उत्तर नहीं देना चाहते		(4)	Karnal	
		(5)	Not attempted	
92. हरियाणा की जलवायु है:	92.	The	climate of Haryana is :	
(1) महाद्वीपीय प्रकार		(1)	Continental type	
(2) अल्पार्द्र शीतोष्णीय प्रकार	а С. н. 19 - А. н.	(1)	Sub-Humid Temperate type	
(3) उपोष्णीय शुष्क महाद्वीपीय प्रकार		(2)	Sub-Tropical Dry Continental type	
(4) अल्पार्द्र उपोष्णीय प्रकार		(4)	Sub-Humid Sub-Tropical type	
(5) उत्तर नहीं देना चाहते	1.4.	(4)	Not attempted	
			Int attempted	
93. महावीर चक्र विजेता को एक-मुश्त कितनी नकद राशि का	93.	Wha	t is the One Time Cash Award for Mahavir	
पुरस्कार दिया जाता है ?	195	Cha	kra Awardee ?	
(1) ₹ 2,00,00,000	-	(1)	₹ 2,00,00,000	
(2) ₹ 1,00,00,000		(2)	₹ 1,00,00,000	
(3) ₹ 4,00,00,000		(3)	₹ 4,00,00,000	
(4) ₹ 6,00,00,000		(4)	₹ 6,00,00,000	
(5) उत्तर नहीं देना चाहते		(5)	Not attempted	
94. हरियाणा का राज्य पक्षी क्या है ?	94.	Wha	t is the State Bird of Haryana ?	
(1) घरेलू गौरैया		(1)	House Sparrow	
(2) ग्रेट इग्रेट		(2)	Great Egret	
(3) मर्मर पक्षी (हमिंग बर्ड)		(3)	Humming Bird	
(4) काला तीतर		(4)	Black Francolin	
(5) उत्तर नहीं देना चौहते		·(5)	Not attempted	
95. किस शहर को 'हरियाणा का दिल' कहा जाता है ?	95.	Whi	ch city is known as the 'Heart of Haryana' ?	
(1) अंबाला	. F. !	.(1)	Ambala	
(2) जींद		(2)	Jind	
(3) गुड़गाँव (गुरुग्राम)		(3)	Gurgaon (Gurugram)	
		(4)	Panchkula	
· · · · · · · · · · · · · · · · · · ·		(5)	Not attempted	
(5) उत्तर नहीं देना चाहते	1. 2. 1. 1.			

रफ कार्य के लिए स्थान / SPACE FOR ROUGH WORK

RAMA/A1/Page 21



		in the second se
96. हरियाणा राज्य बजट के वित्तीय-वर्ष 2022 – 23 में कुल व	जट 96	3. What is the percentage of the total $expenditure$ allocated towards Education in Haryana State Budget for the financial year $2022 - 232$
का कितना प्रतिशत शिक्षा के क्षेत्र में व्यय हेतु निर्धारित दि	कया	Budget for the financial year $2022 - 23$?
गया है ?		(1) 18.2%
(1) 18.2%		(2) 16.4%
(2) 16.4%	1	(3) 14.2%
(3) 14·2%		(4) 15.2%
(4) 15.2%	· · · ·	(5) Not attempted
(5) उत्तर नहीं देना चाहते		What is the total number of electricity consumers
	ू क	in Haryana till $2021 - 22$?
97. हरियाणा में विद्युत उपभोक्ताओं की कुल संख्या 2021 - 22 त		(1) 68,57,609
कितनी है ?		(2) 71,17,384
(1) 68,57,609		(2) $(1,11,001)(3)$ $72,17,283$
(2) 71,17,384		(3) 73,07,992
(3) 72,17,283		(f) Not attempted
(4) 73,07,992		
· · · · · · · · · · · · · · · · · · ·	98.	How many District Level Treasuries are there in
	÷	How many District Let Haryana according to the Haryana Economic
98. हरियाणा आर्थिक सर्वेक्षण, 2021 - 22 के अनुसार हरियाणा		Survey, 2021 – 22 ?
98. कुल कितने जिला स्तरीय कोषागार हैं ?		(1) 25
(1) 25		(2) 22
(1) 20 (2) 22		(3) 23
		(4) 24
		(5) Not attempted
a har mad		How many villages have been associated with
방법이 가지 않는 것 같은 것 같	99.	How many villages intro a 'Mhara Gaon, Jagmag Gaon' Scheme till Januar
99. 'म्हारा गाँव, जगमग गाँव' योजना के अन्तर्गत जनवरी 2022 तक		2022?
कितने गाँवों को जोड़ा गया है ?		(1) 3,216
(1) 3,216		(2) 5,569
(1) (5,210) (2) 5,569		
(3) 4,806		
(4) 3,560		(4) 3,560
	1. 1	(5) Not attempted
(5) उत्तर नहीं देना चाहते	100	National Beekeeping and Honey MISSIO
100. हरियाणा में राष्ट्रीय मधुमक्खी पालन एवं शहद मिशन (NBHM)	100.	National Beekeeping and Honey (NBHM) Scheme was started in which year
योजना की शुरुआत किस वर्ष में हुई ?		Haryana?
(1) 2020		
(2) 2018		
(3) 2019	14 24	(2) 2018
(4) 2017		(3) 2019
(5) उत्तर नहीं देना चाहते		(4) 2017
RAMA/A1/Page 22		(5) Not attempted